Velykų matematika

PARENGĖ MOKYTOJA RENATA GRĖBLIŪNĖ
KAUNO LOPŠELIS-DARŽELIS „LIEPAITĖ"

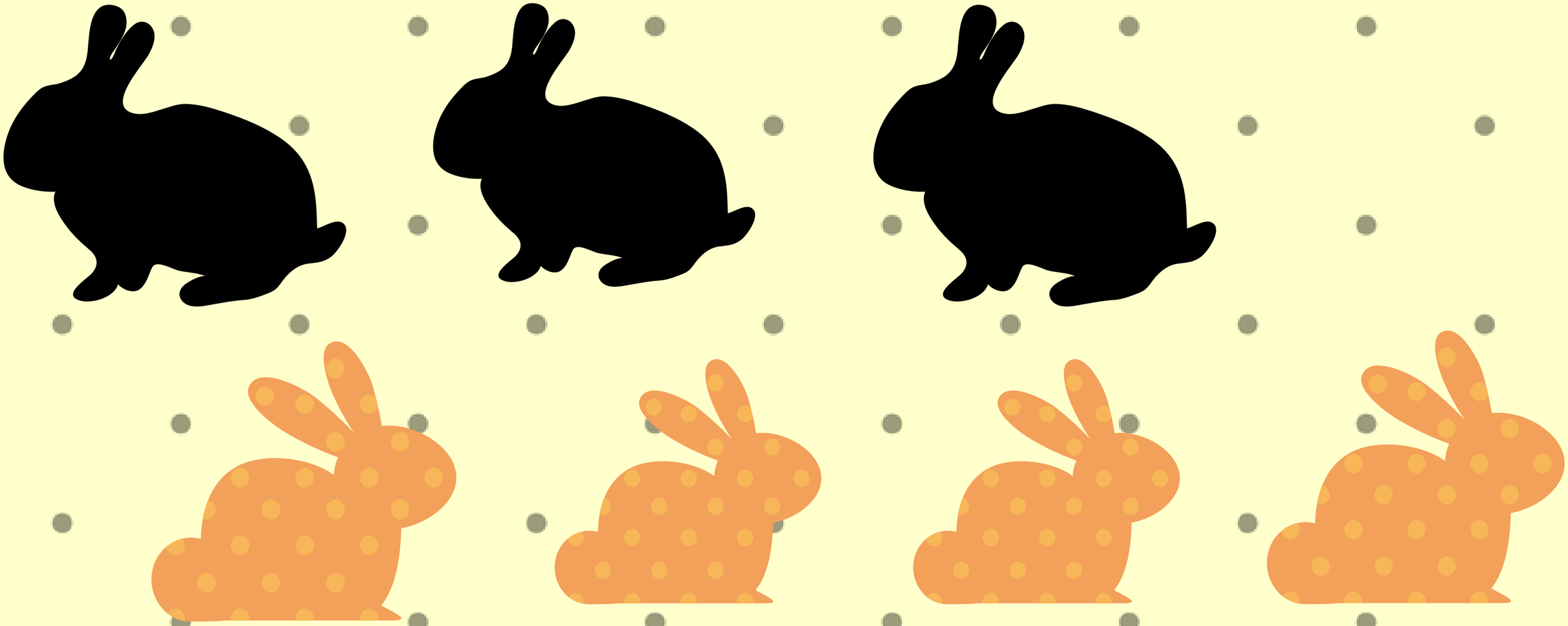

KIEK ZUIKUČIŲ ŠOKUOJA Į KAIRĘ IR KIEK ZUIKUČIŲ ŠOKUOJA Į DEŠINĘ?

KURIS KREPŠYS YRA PILNAS, O KURIS - TUŠČIAS?

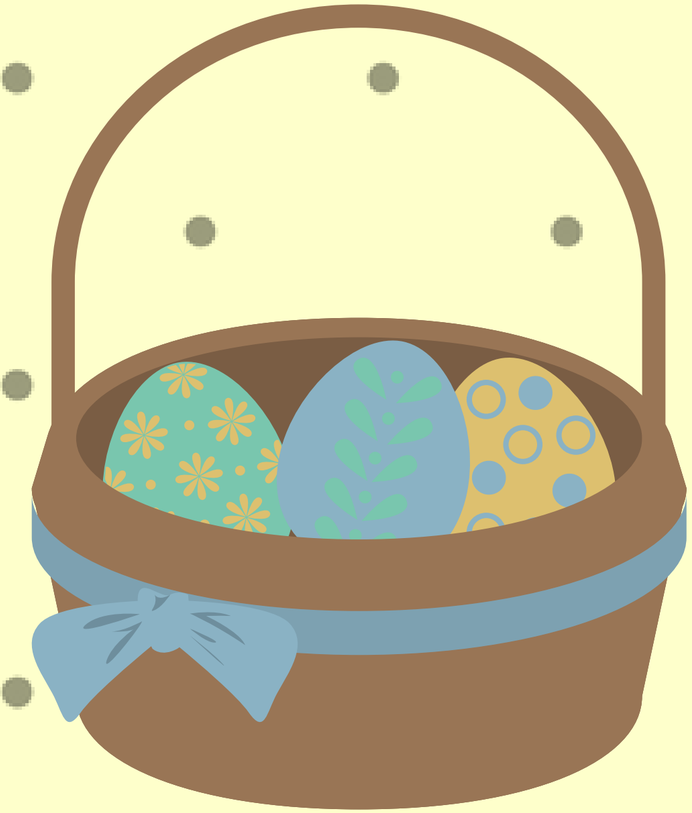

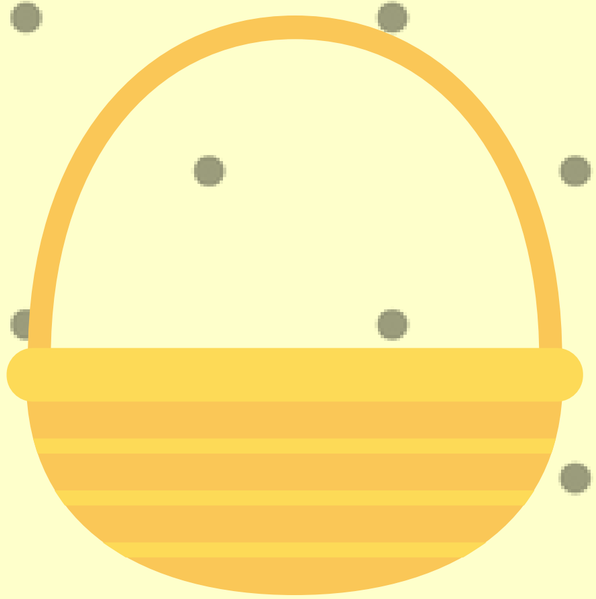

SUSKAIČIUOK, KIEK MORKŲ ŠIANDIEN TRIUŠIS ŽADA SUVALGYTI PUSRYČIAMS?

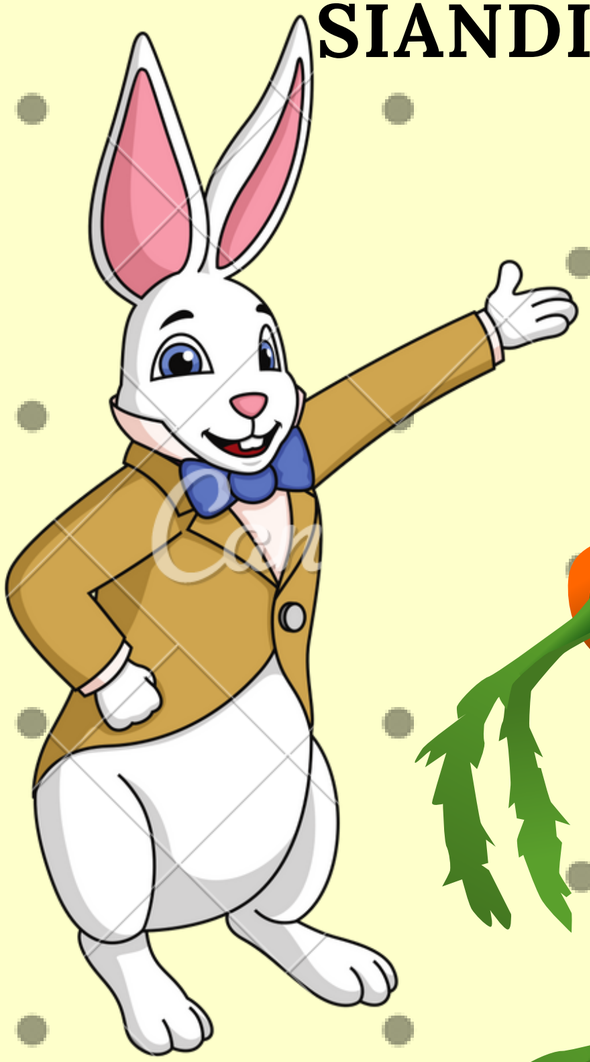

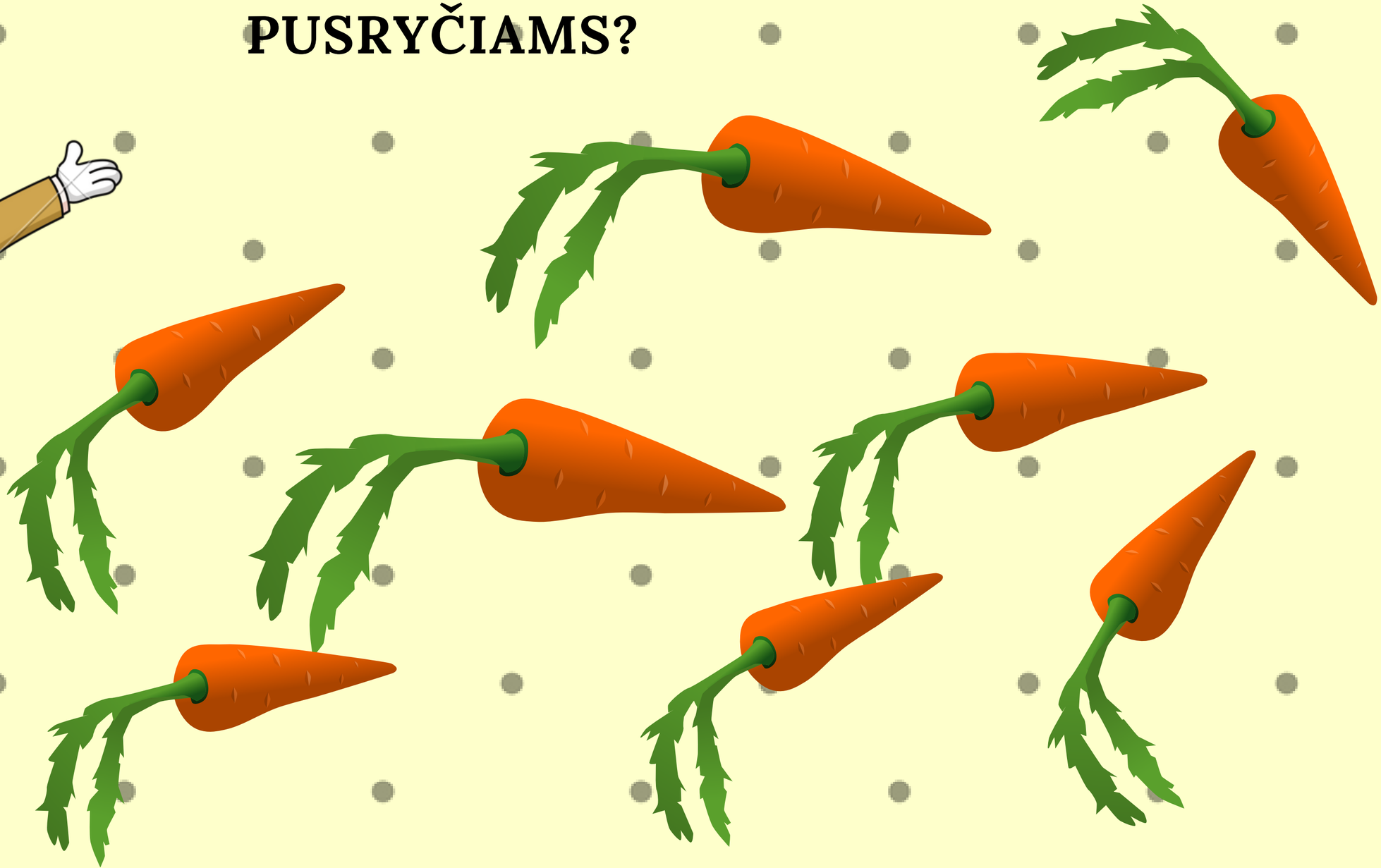

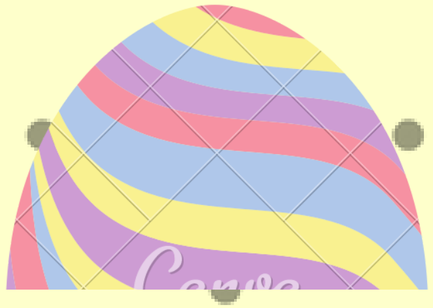
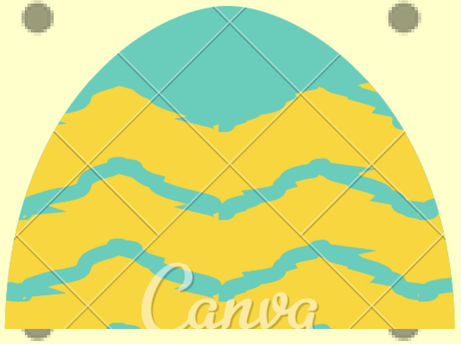
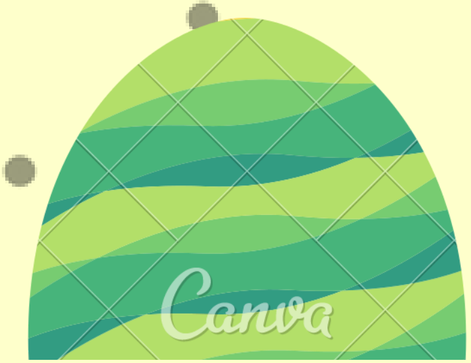
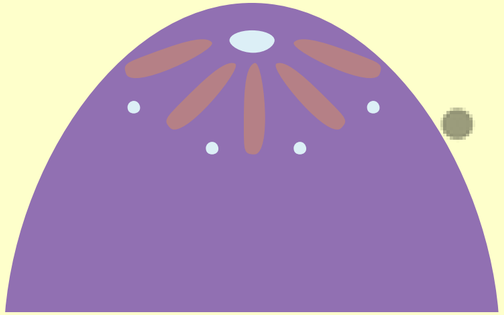

SURASK ANTRĄ MARGUČIO PUSĘ

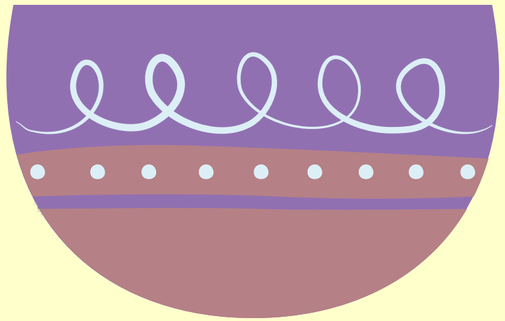
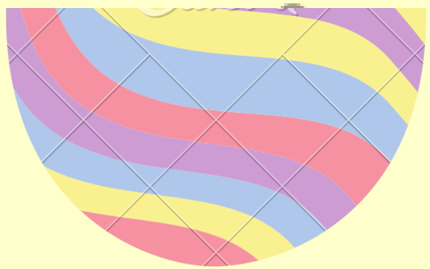
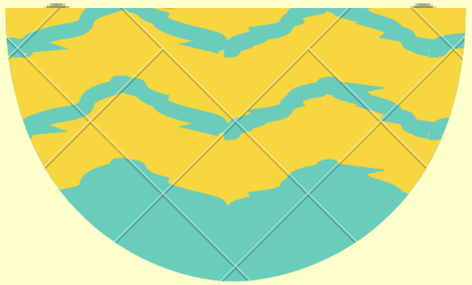
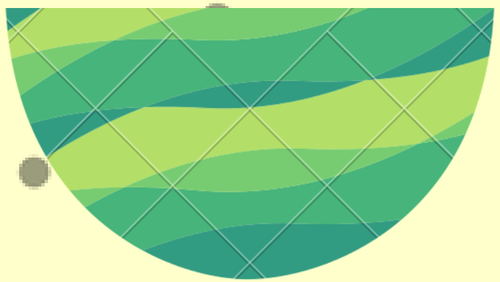

KIEK MARGUČIŲ PASISLĖPĖ ŽOLĖJE?

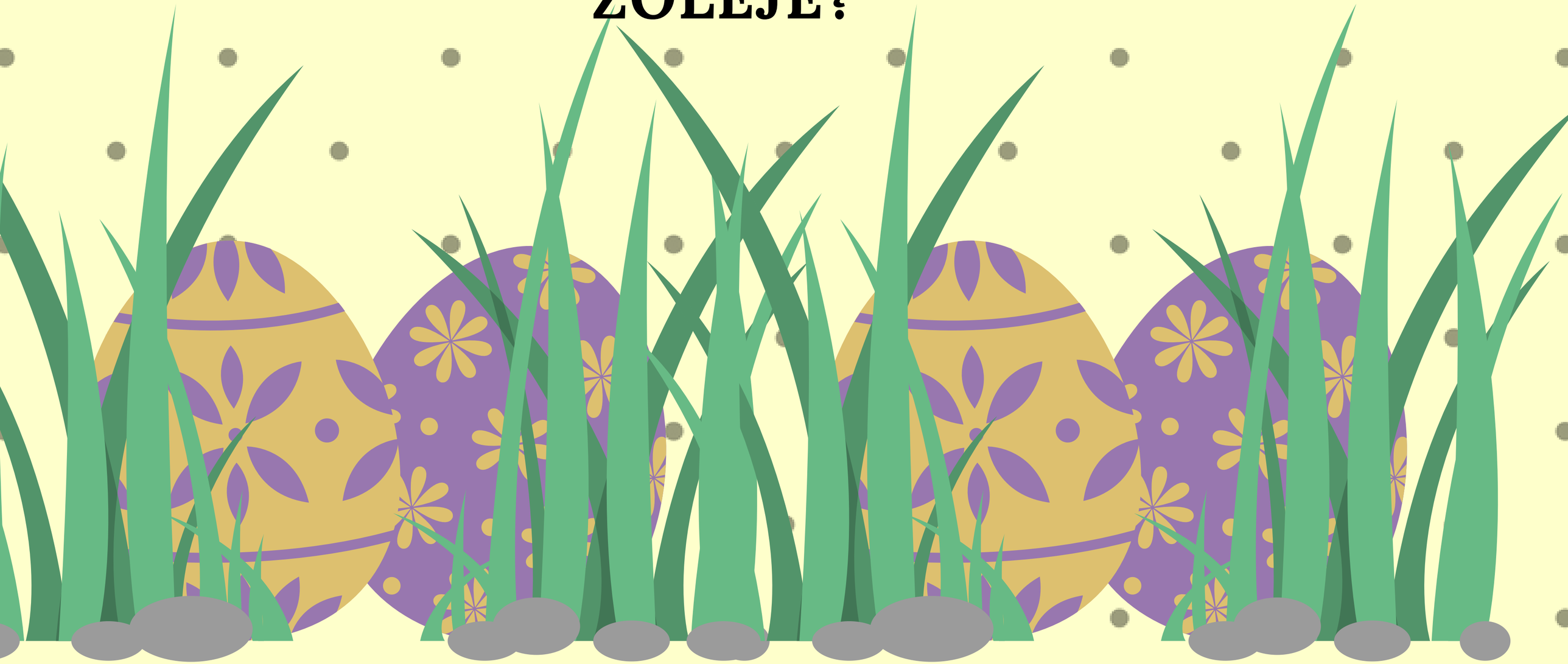

KURIS ZUIKUTIS YRA DIDESNIS?

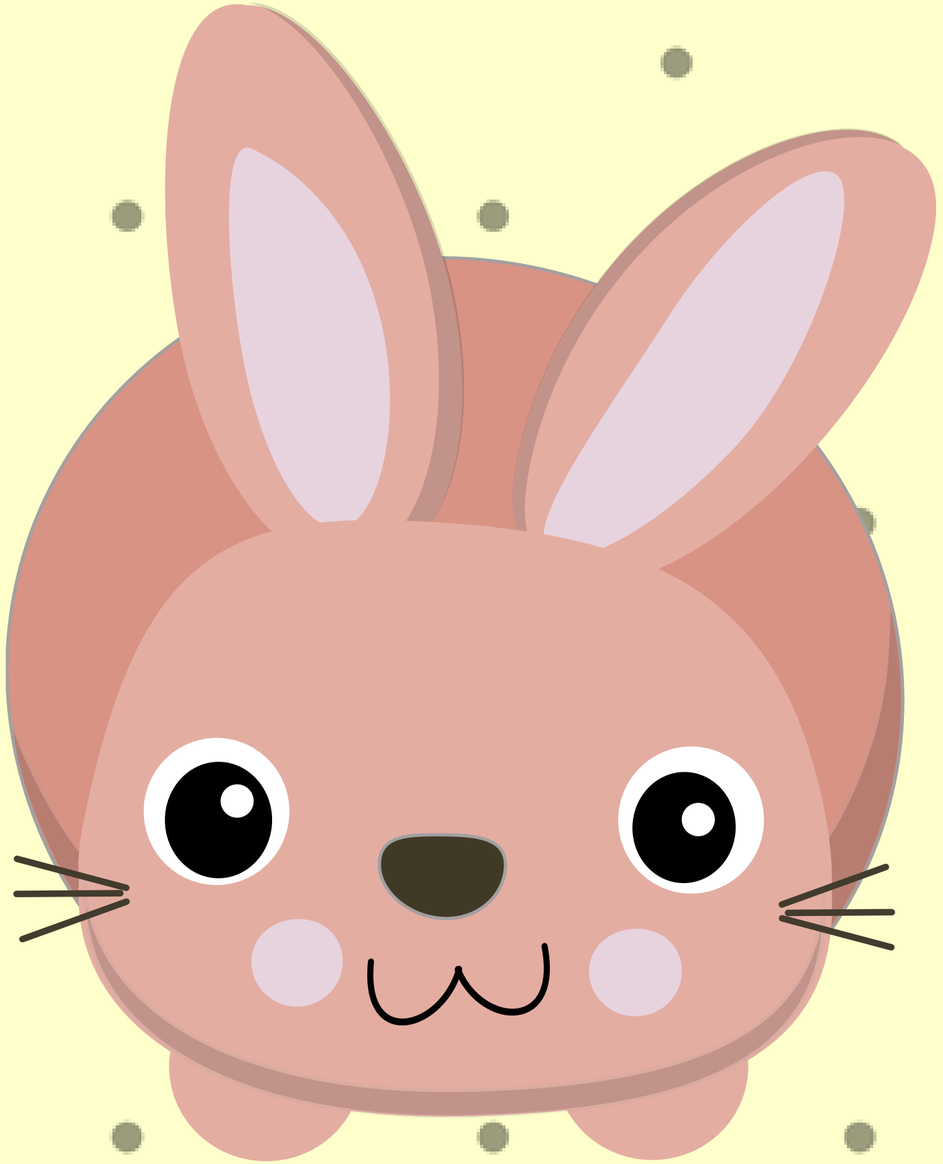

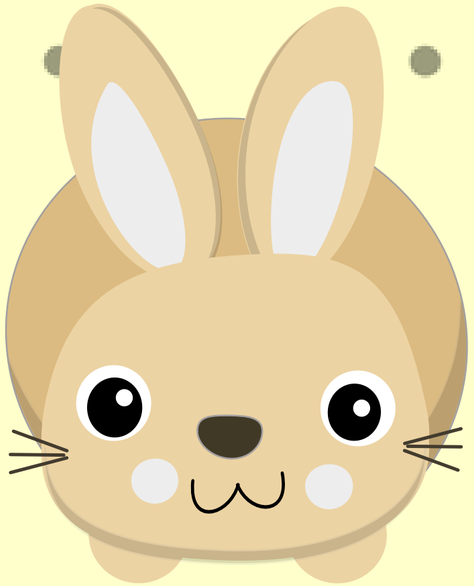

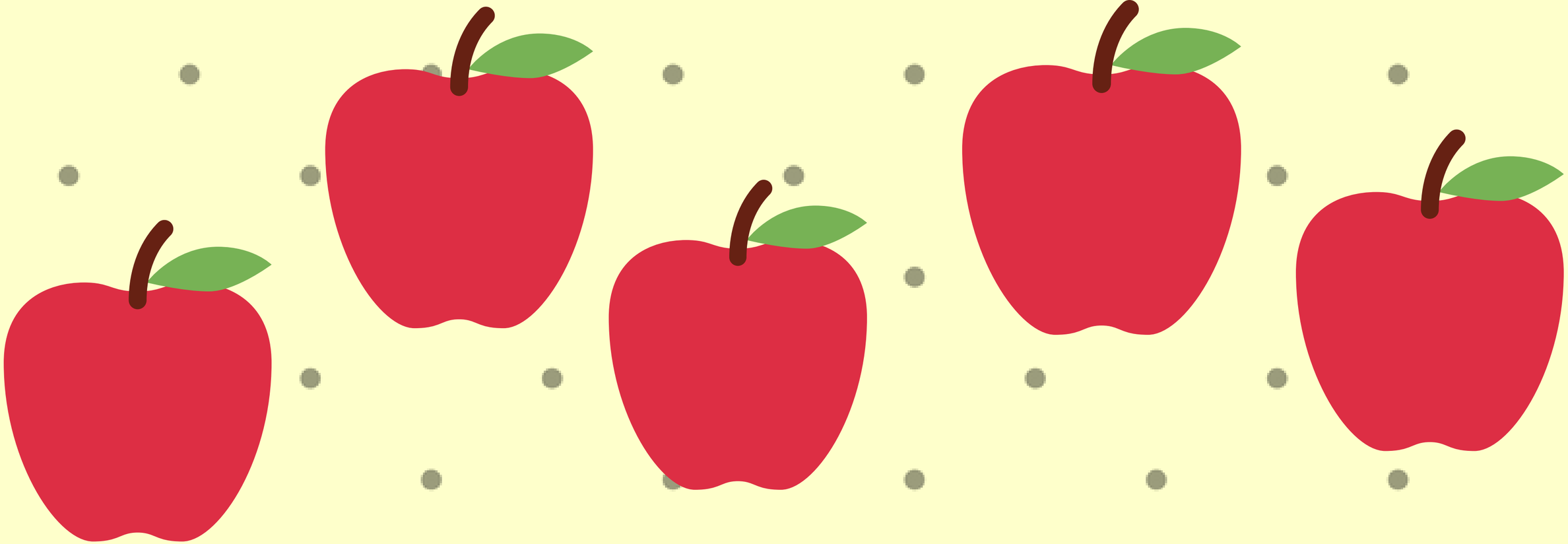

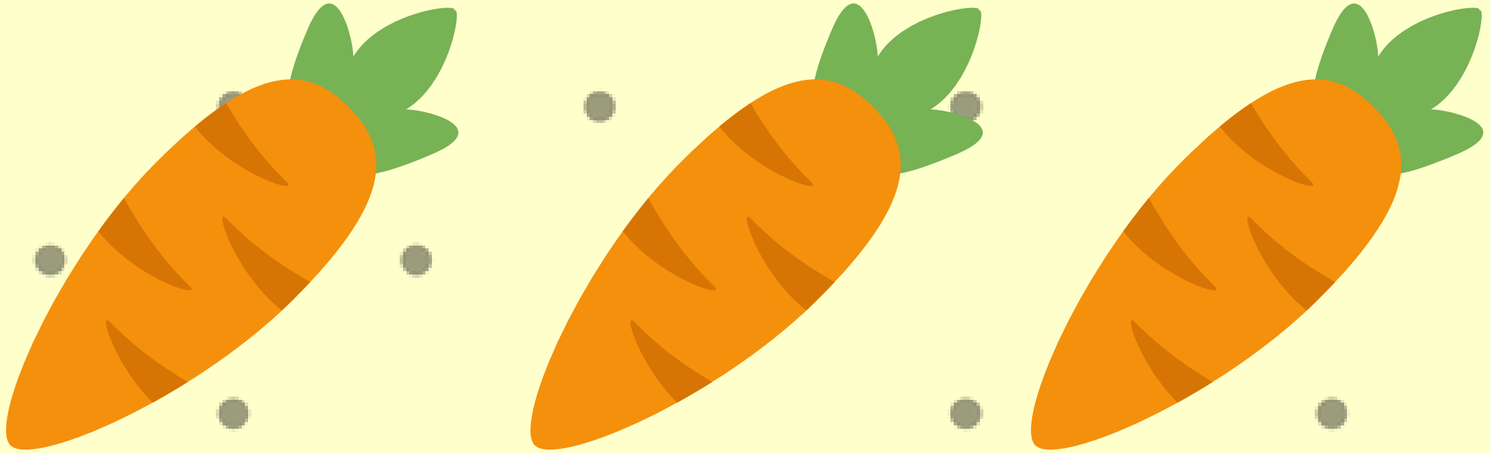

KO YRA DAUGIAU – MORKŲ AR OBUOLIŲ?

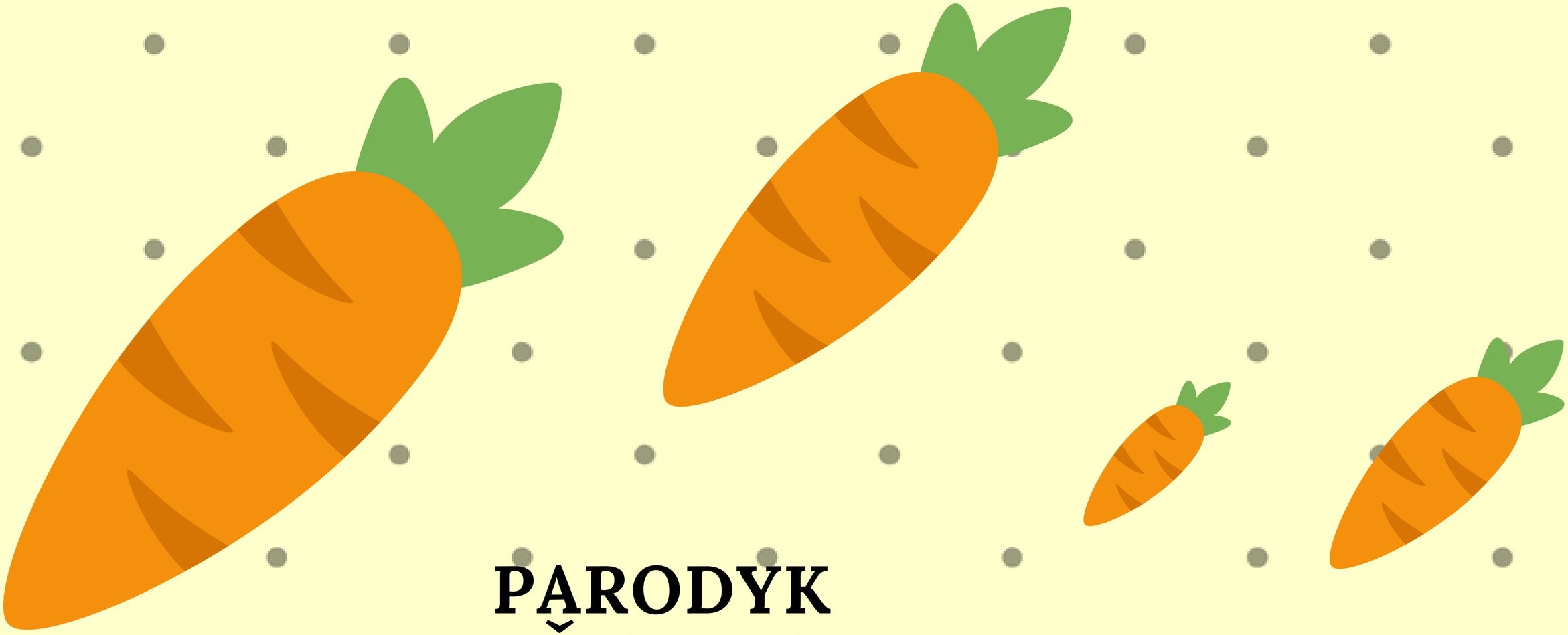

PARODYK DIDŽIAUSIĄ IR MAŽIAUSIĄ MORKAS.

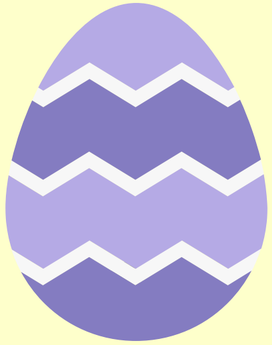
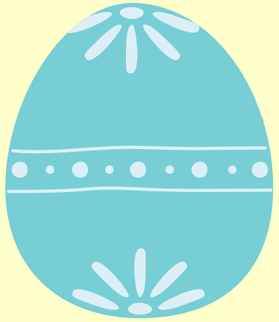
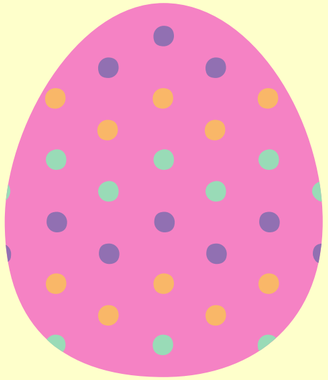
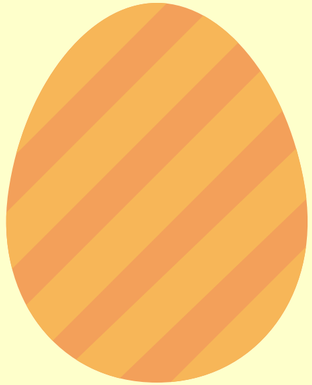
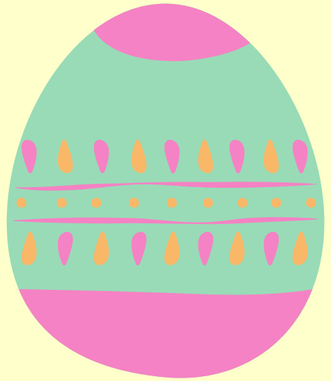

KIEK MARGUČIŲ MARIJA KETINA ĮSIDĖTI Į SAVO KREPŠĮ?

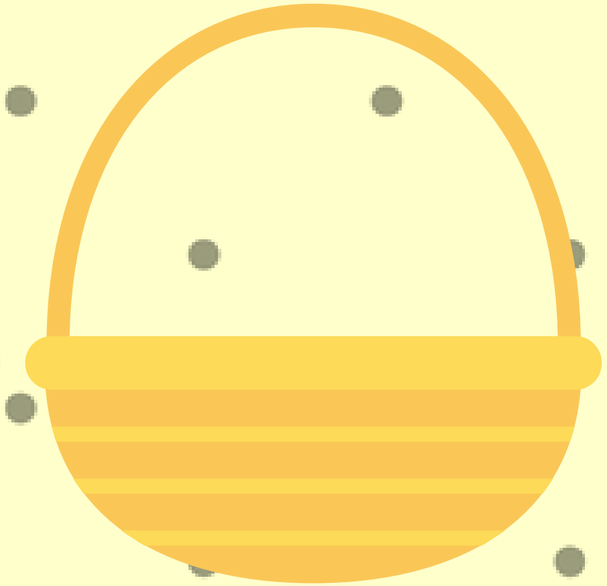
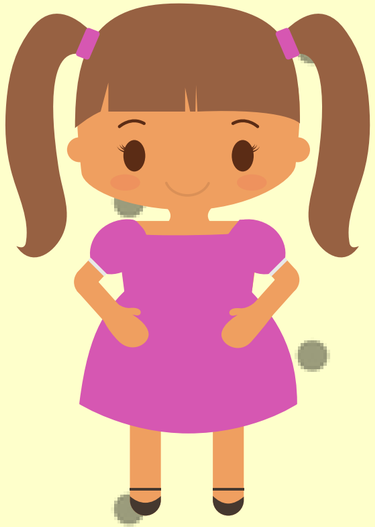