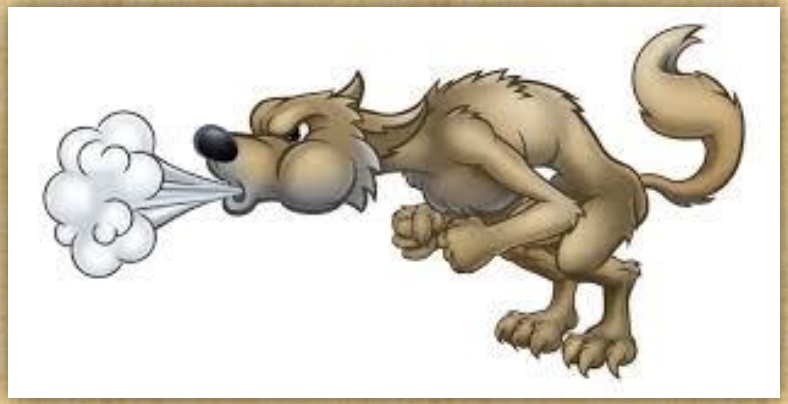

Trys paršeliai

Atlik įvairias užduotis

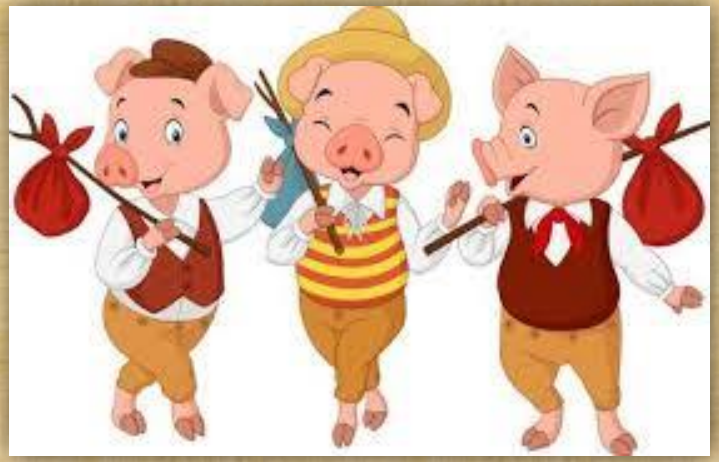

Parengė mokytoja Renata Grėbliūnė
Kauno lopšelis – darželis „Liepaitė”

Surask paršelių kelią iki jų namų

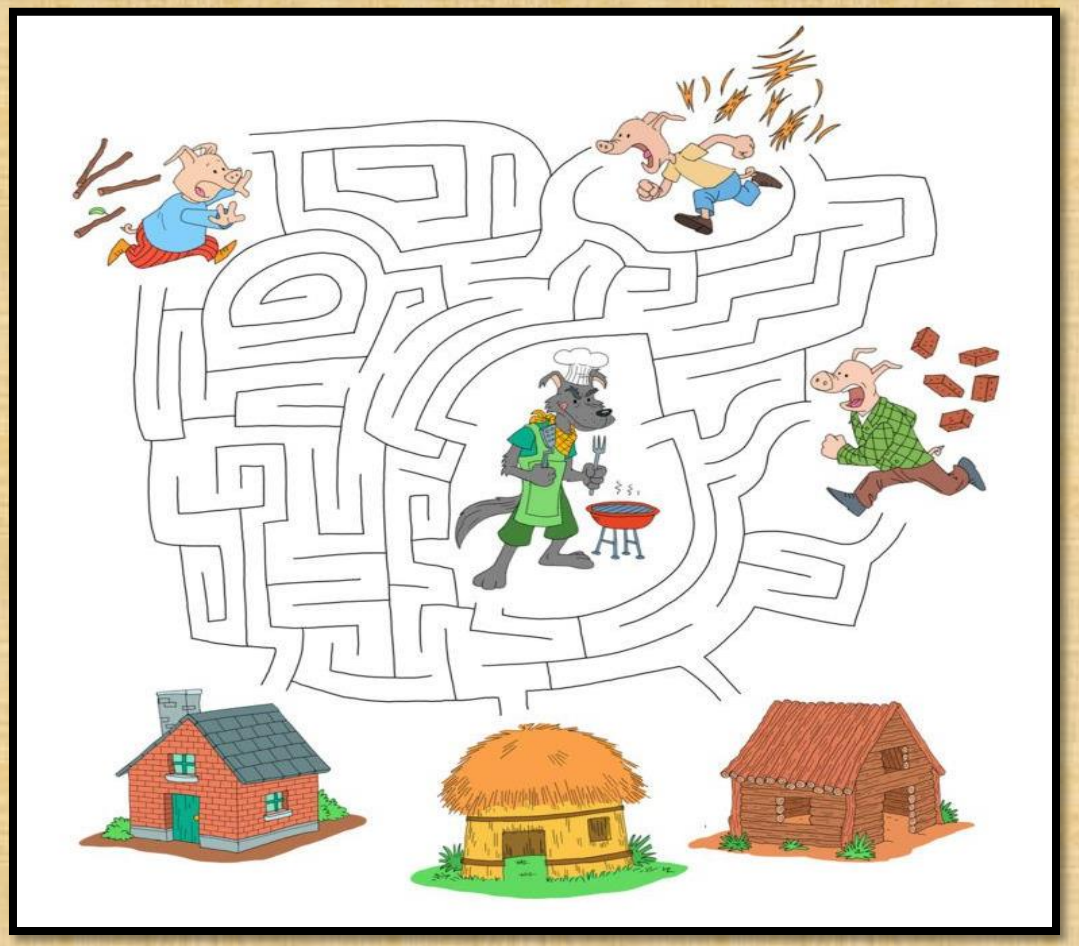

Nupiešk tokį pat paršelį

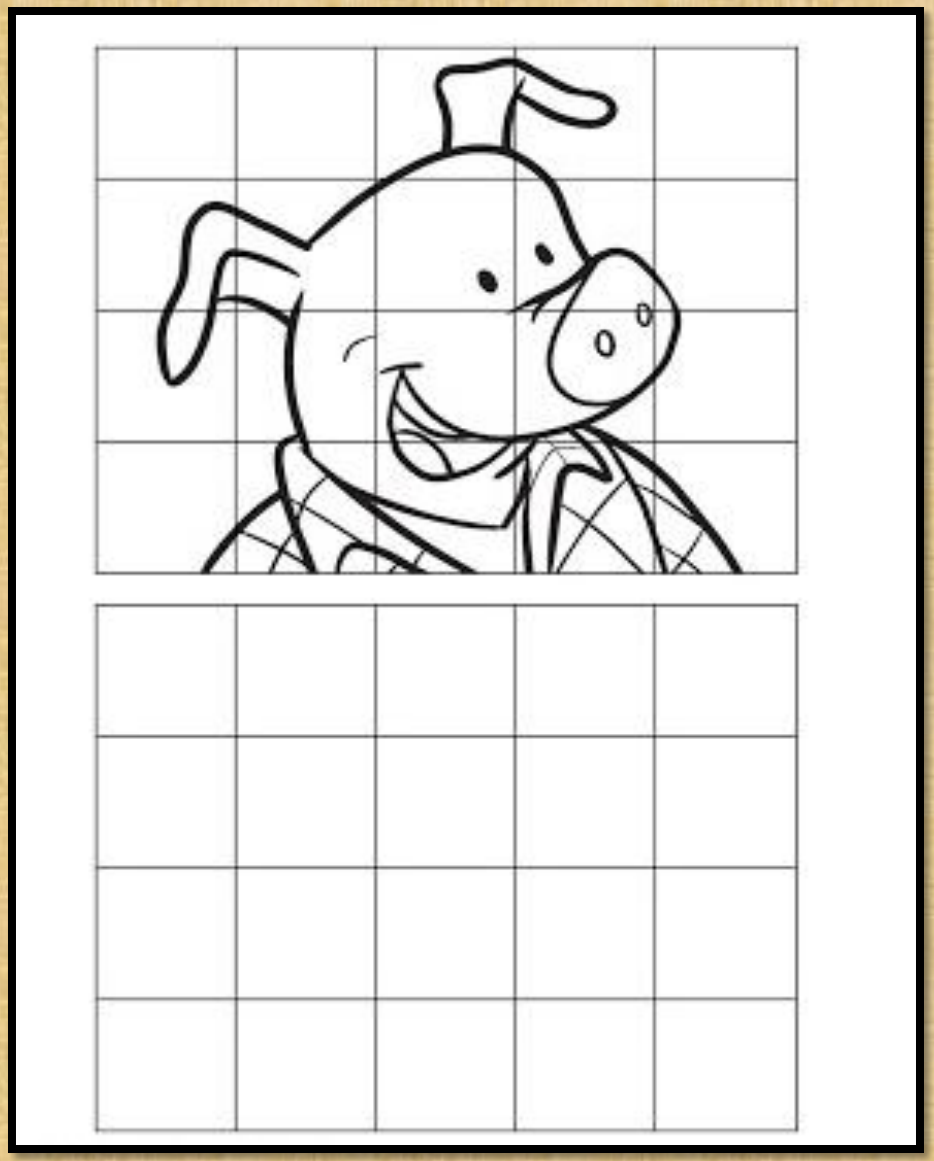

Nupiešk paršeliui suktą uodegytę

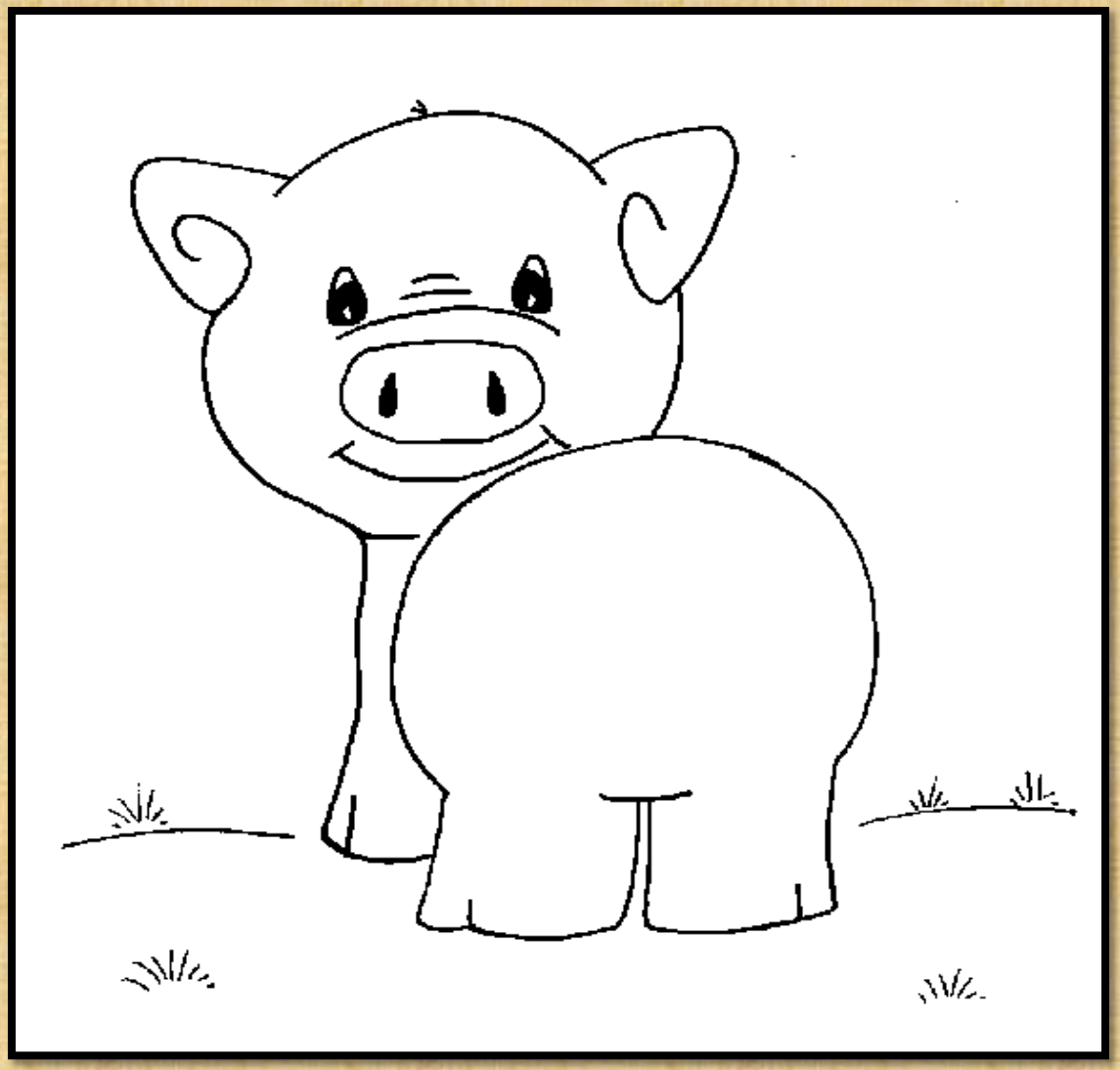

Apvedžiok paršelio snukutį

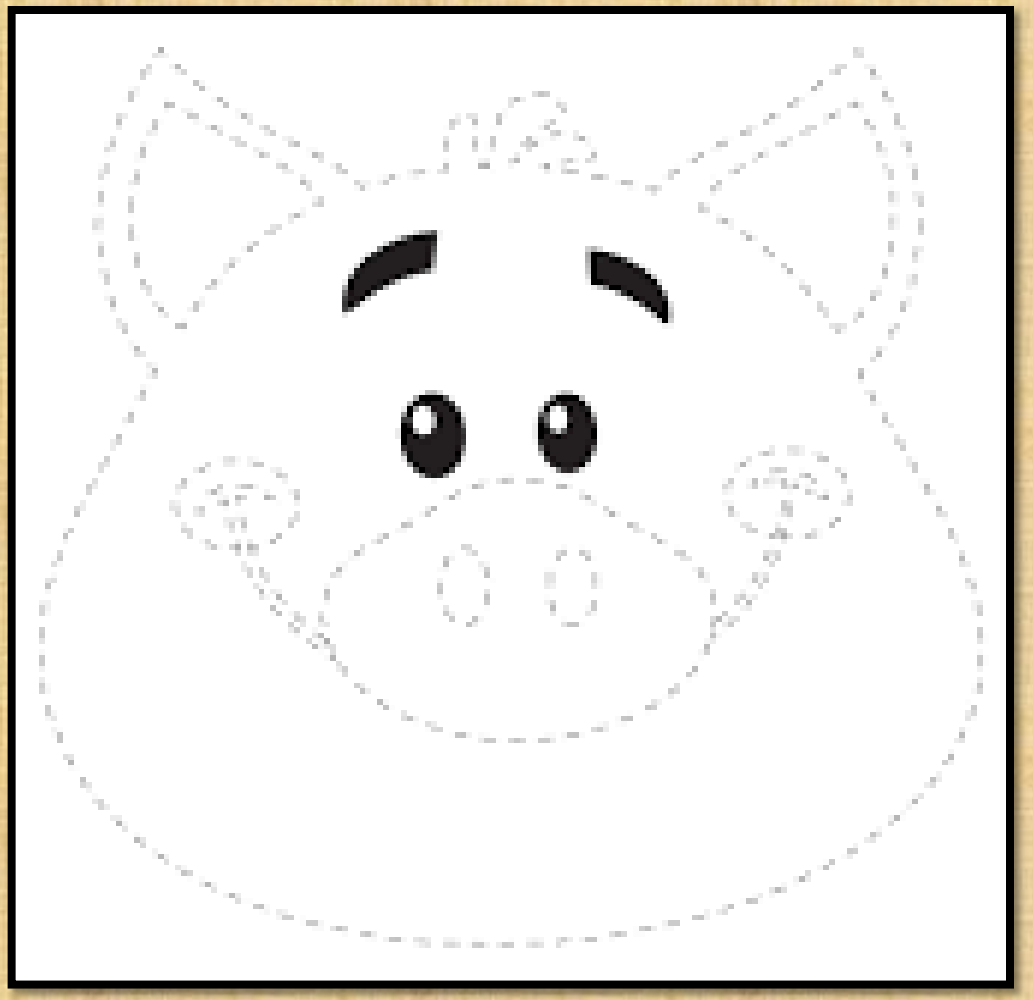

Nuvesk paršiukus suvalgyti kukurūzų

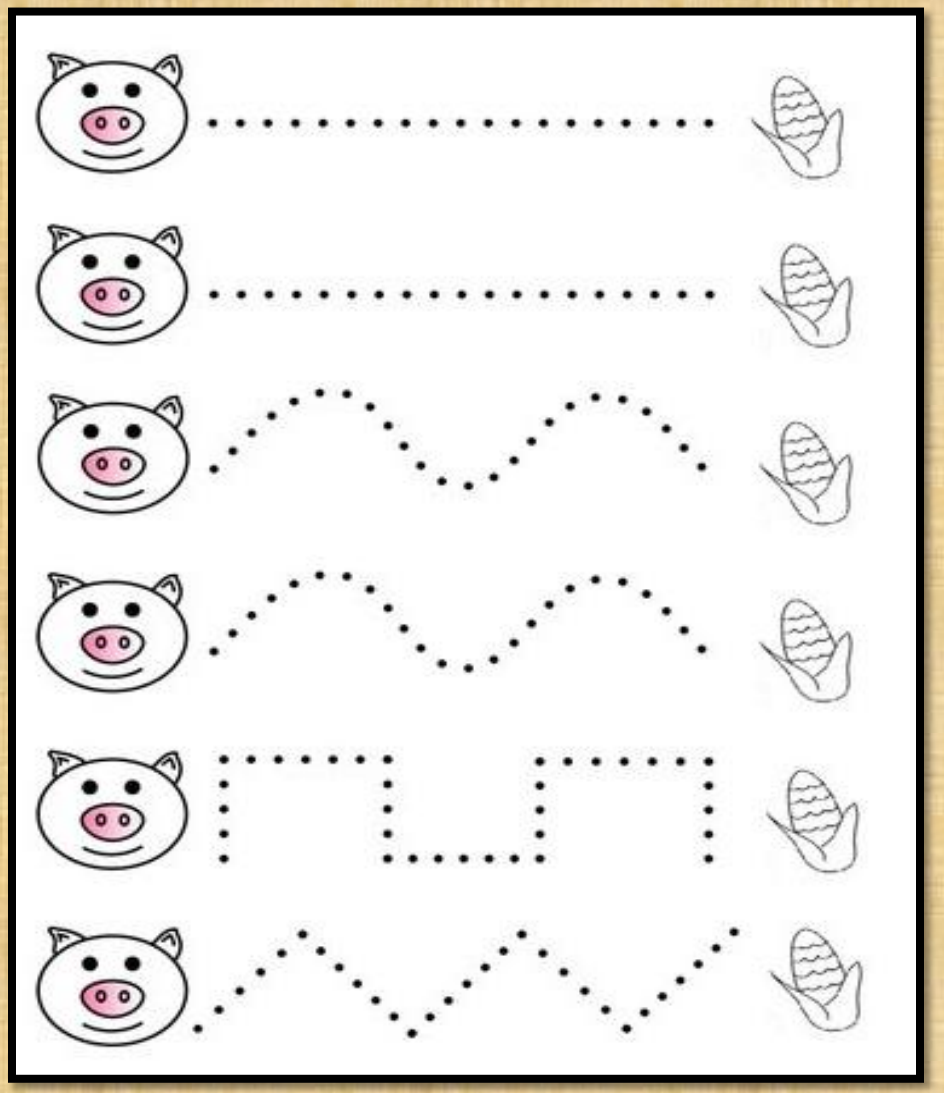

Iš ko pagamintas šis namas ?

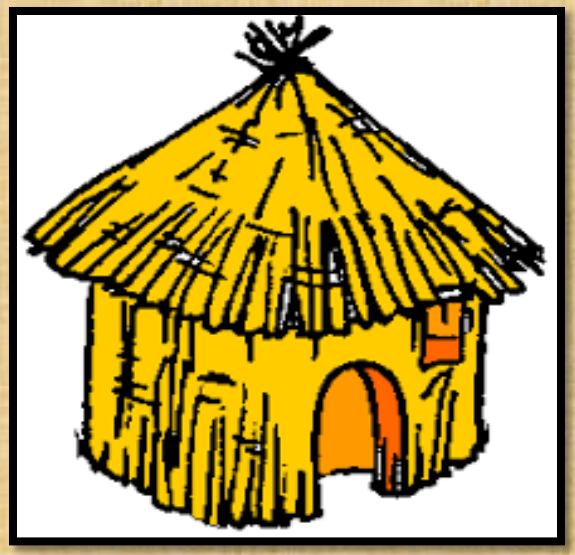

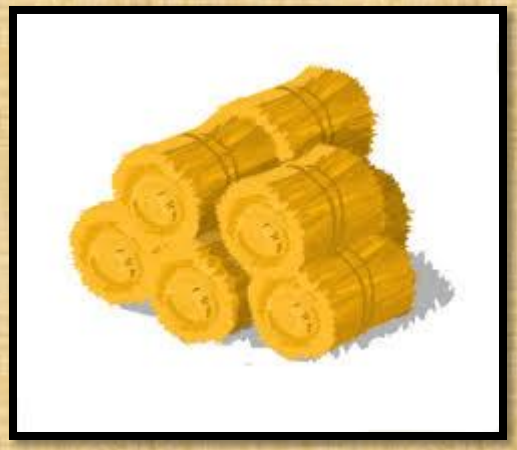

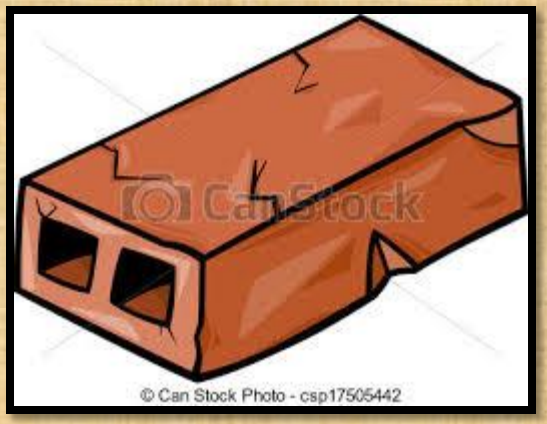

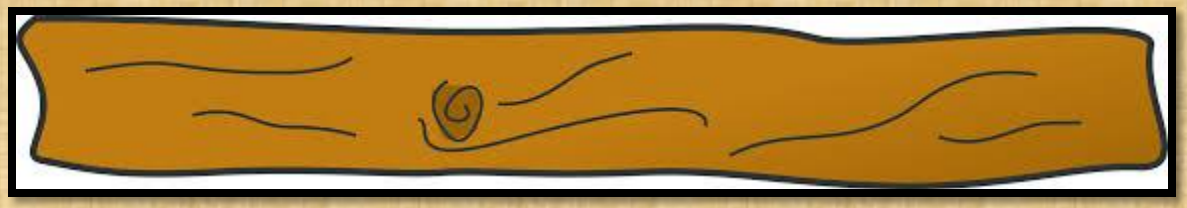

Iš ko pagamintas šis namas?

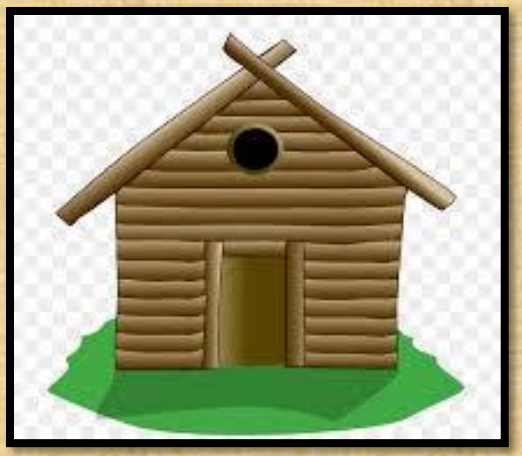

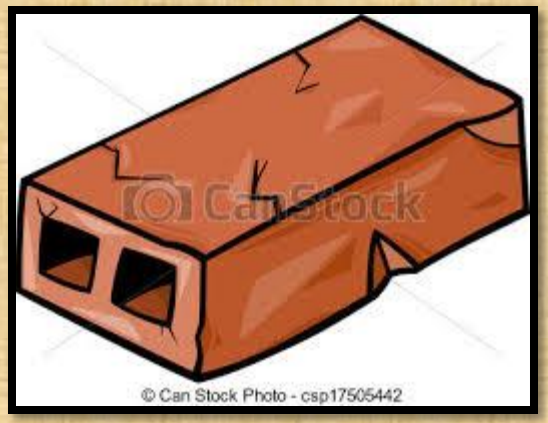

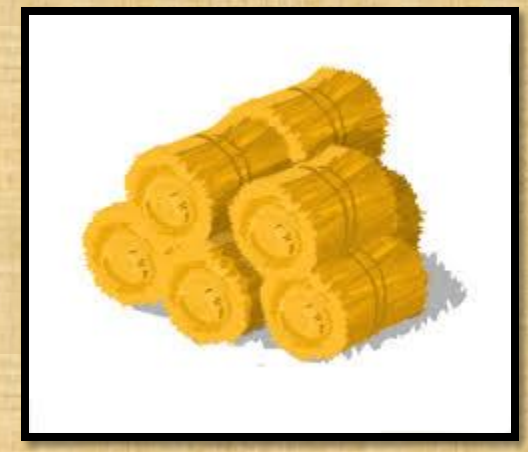

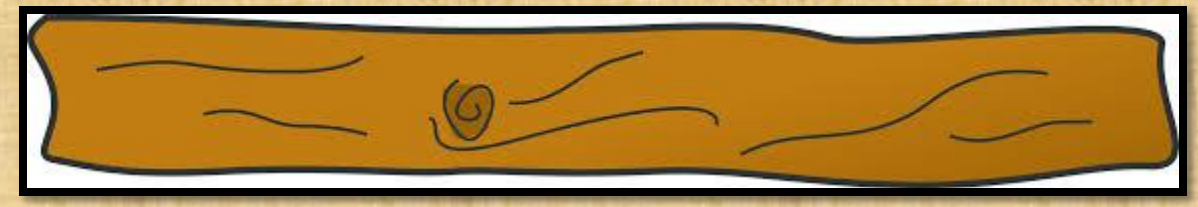

Iš ko pagamintas šis namas ?

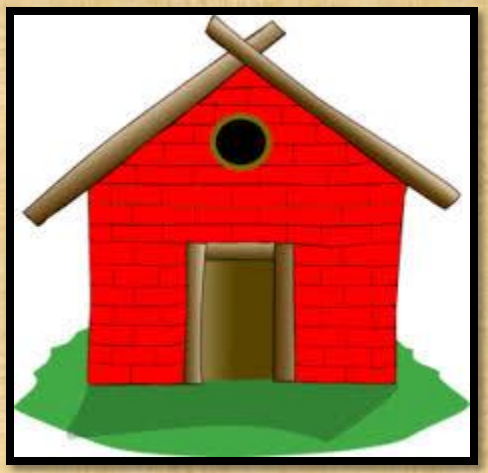

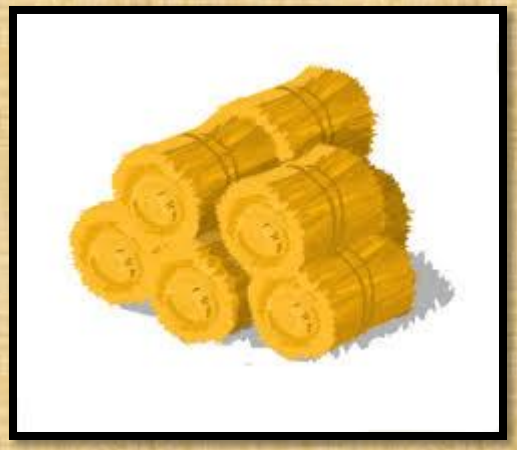

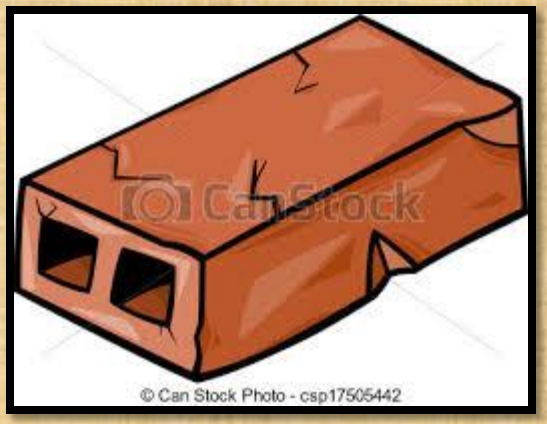

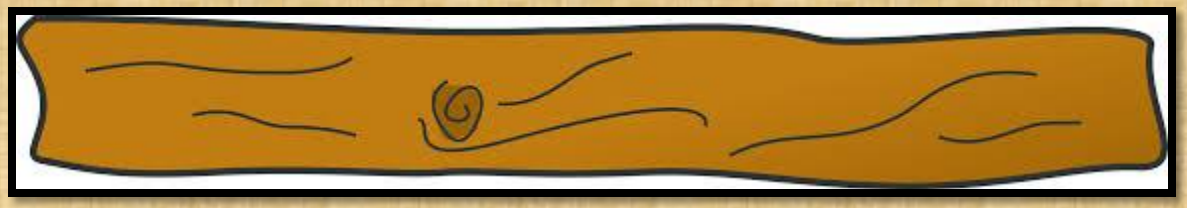

Sujunk paveikslėlį ir žodį

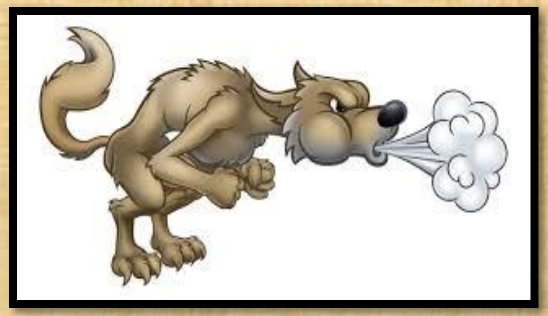

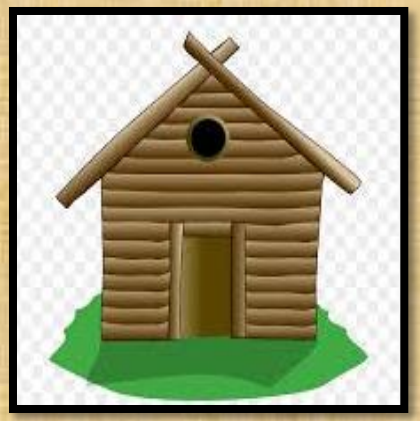

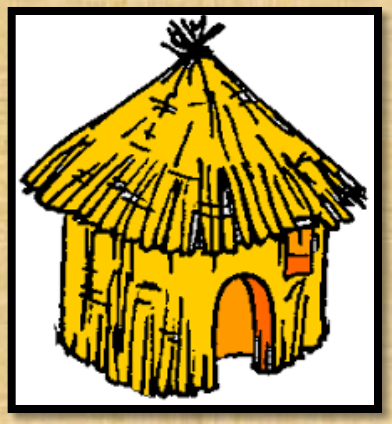

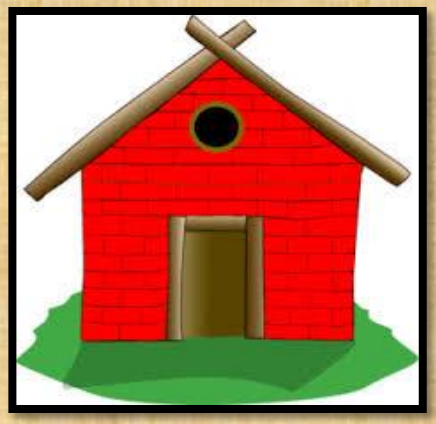

ŠIAUDINIS NAMAS

PLYTŲ NAMAS

VILKAS

MEDINIS NAMAS

Kuris paršelių namas buvo tvirčiausias? Kodėl?

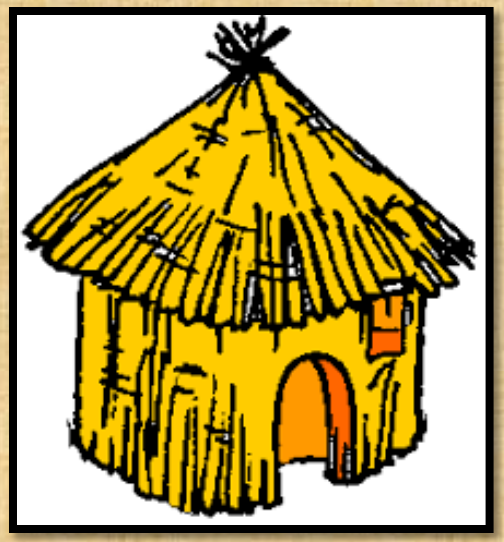

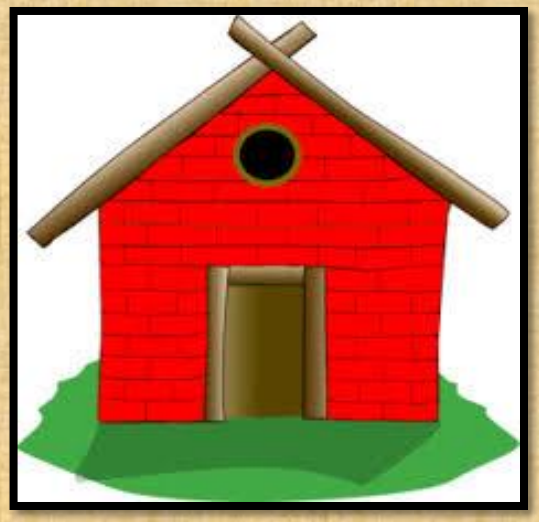

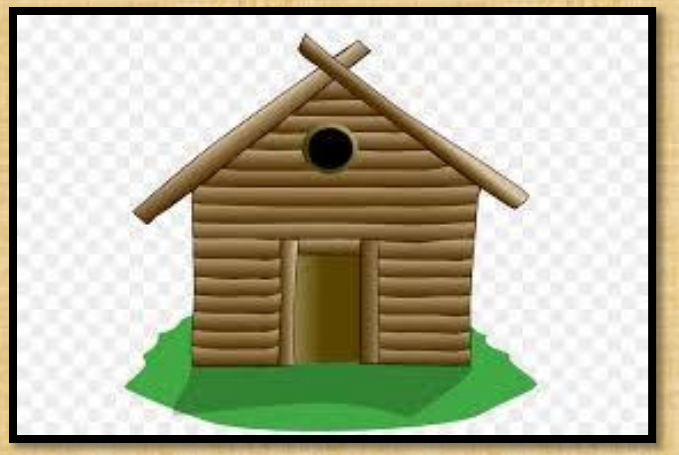

Nuspalvink namus taip, kad vienas būtų šiaudinis, vienas medinis ir vienas plytinis.

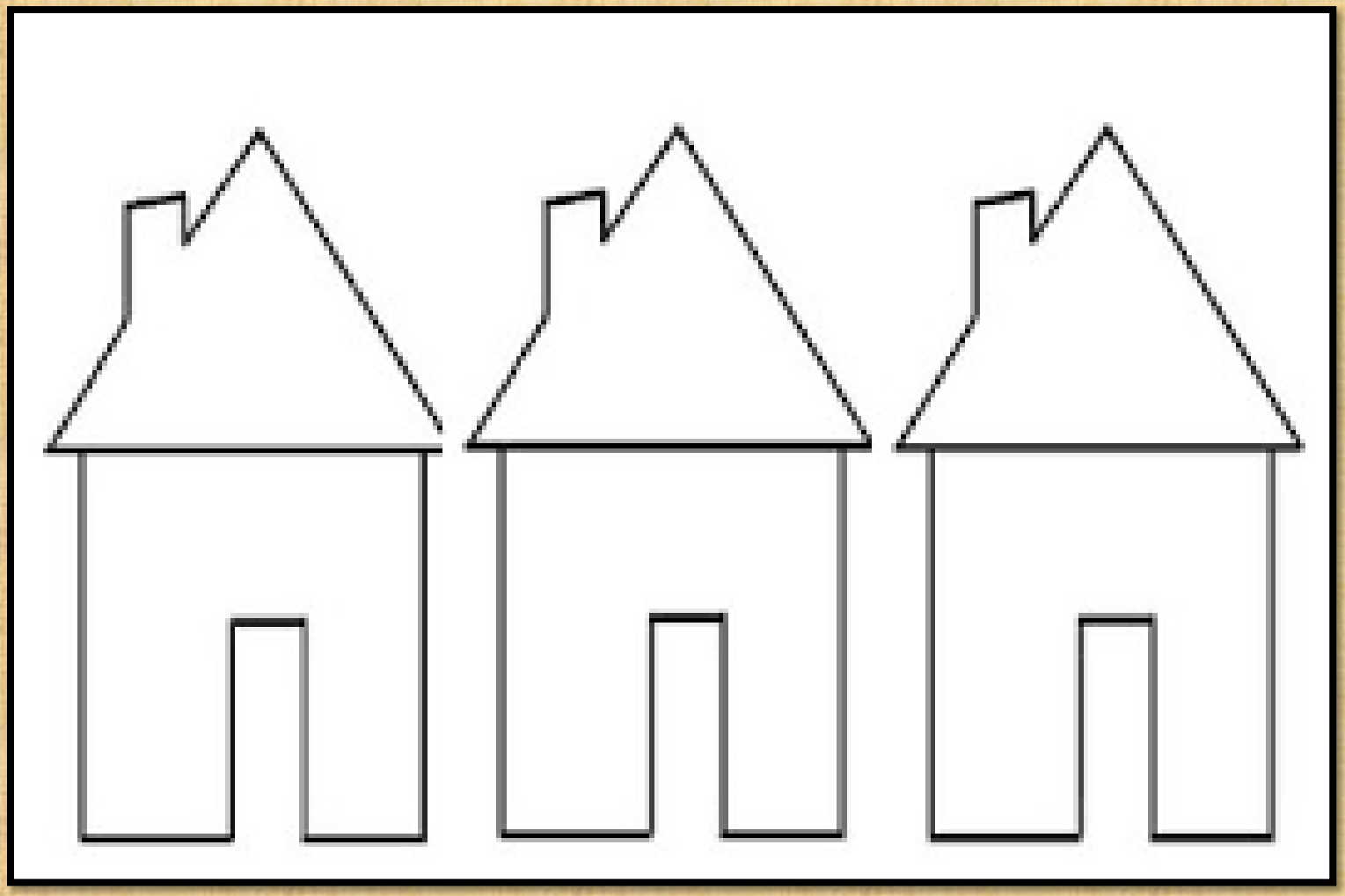

Įrašyk praleistas raides

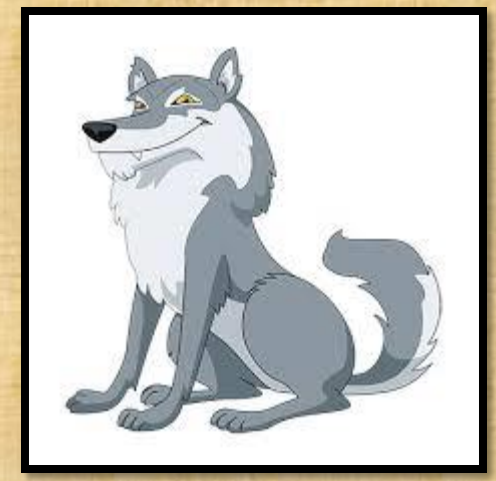

V	I	L	K	A	S
V			K		

Įrašyk praleistas raides

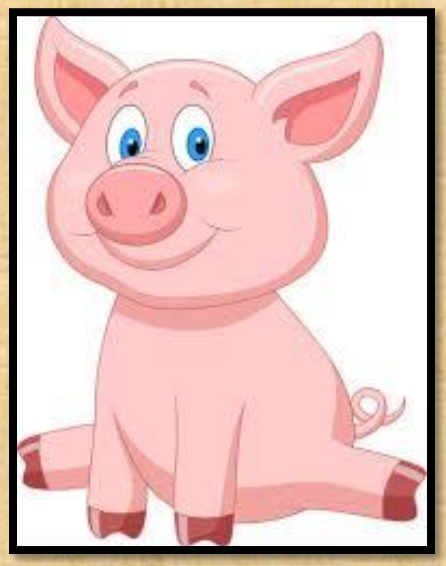

P	A	R	Š	E	L	I	S
P		R			L		

Įrašyk praleistas raides

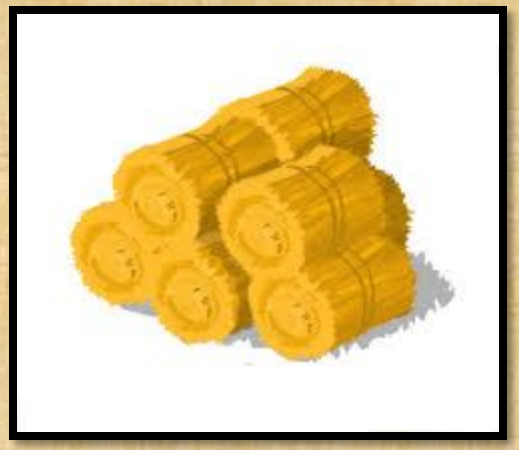

Š	I	A	U	D	A	I
Š		A		D		

Įrašyk praleistas raides

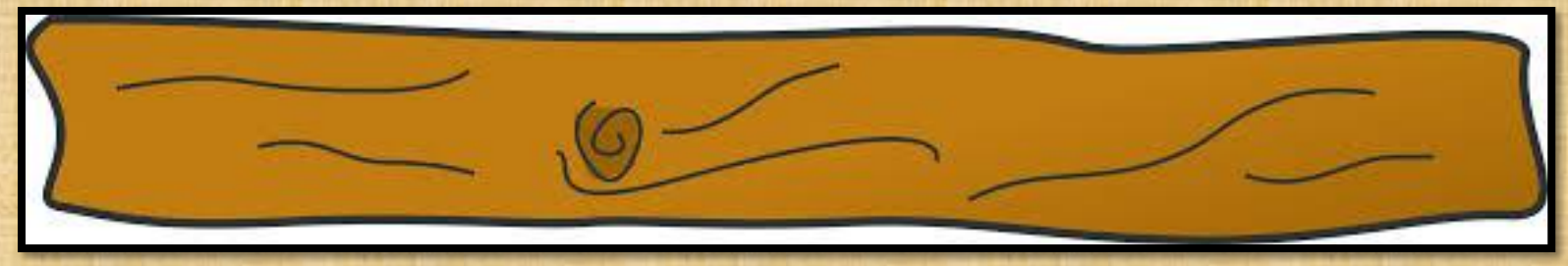

L	E	N	T	A
	E		T	

Įrašyk praleistas raides

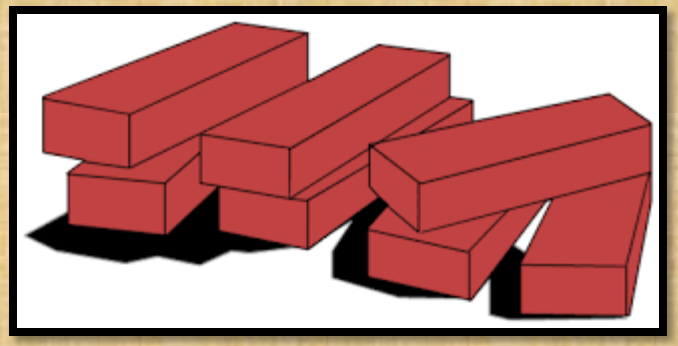

P	L	Y	T	O	S
	L		T		

Suskaičiuok

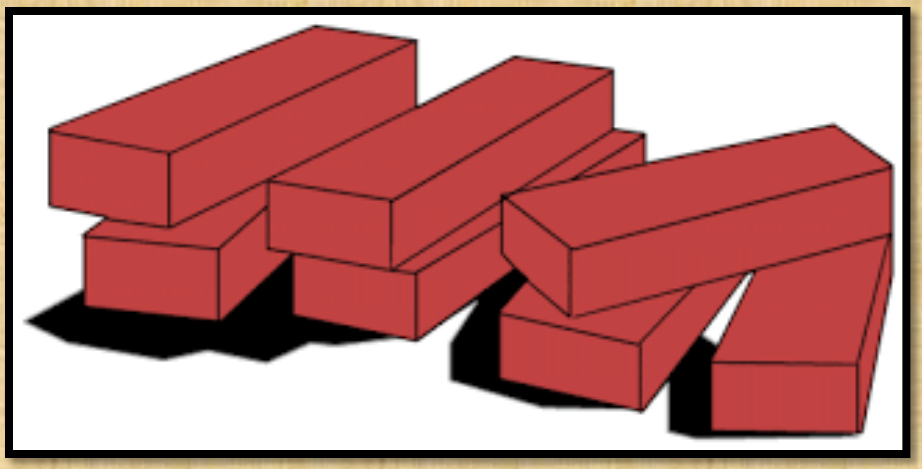

3	5	7

Suskaičiuok

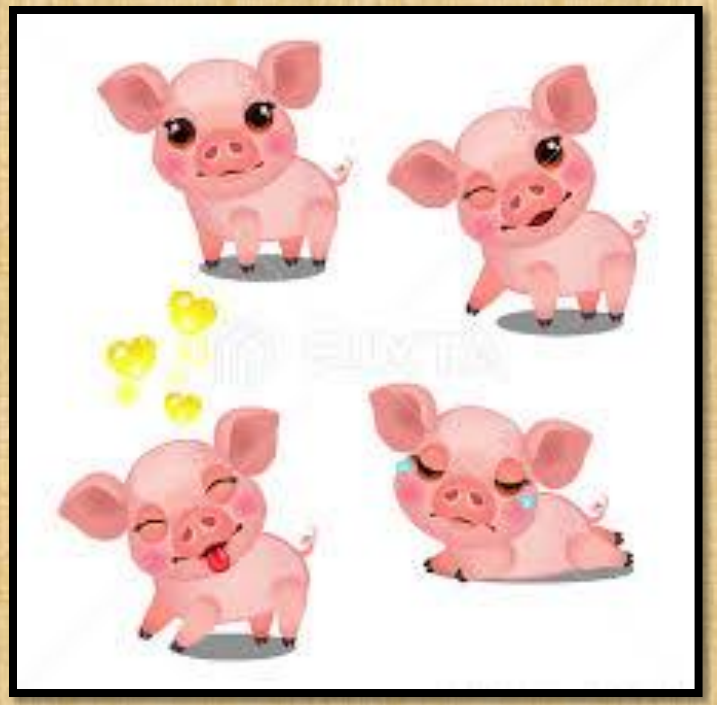

5	7	4

Suskaičiuok

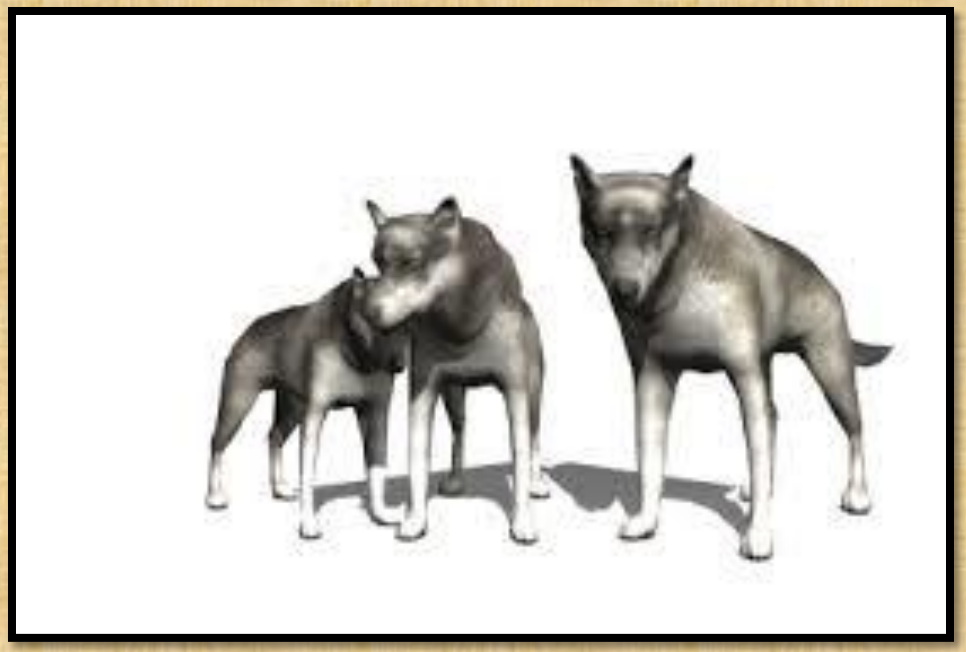

3	5	2

Pažaisk mano kurtus žaidimus

- Sudėliok dėlionę https://www.jigsawplanet.com/?rc=play&pid=3f197c652bad
- S ar Š https://learningapps.org/watch?v=poresn9n320
- Trys paršeliai
- https://learningapps.org/watch?v=pop4wuzak20