# SVEIKI VAIKUČIAI IR TĖVELIAI

## SMAGU SU JUMIS SUSITIKTI.
## PABŪKIME KARTU IR PADIRBĖKIM.

UŽDUOTĖLES RUOŠĖ MOKYTOJOS RITA PŪTVIENĖ IR AISTĖ GUOBĖ
Kauno lopšelis-darželis „Liepaitė“

# ŠIANDIEN PABANDYKIM PASKAIČIUOTI.

## SUVESK ŽODĮ SU SKAIČIUMI

| | |
|---|---|
| 1 | ŠEŠI |
| 7 | DEŠIMT |
| 4 | DEVYNI |
| 5 | SEPTYNI |
| 3 | DU |

| | |
|---|---|
| 8 | TRYS |
| 10 | AŠTUONI |
| 6 | KETURI |
| 2 | PENKI |
| 9 | VIENAS |

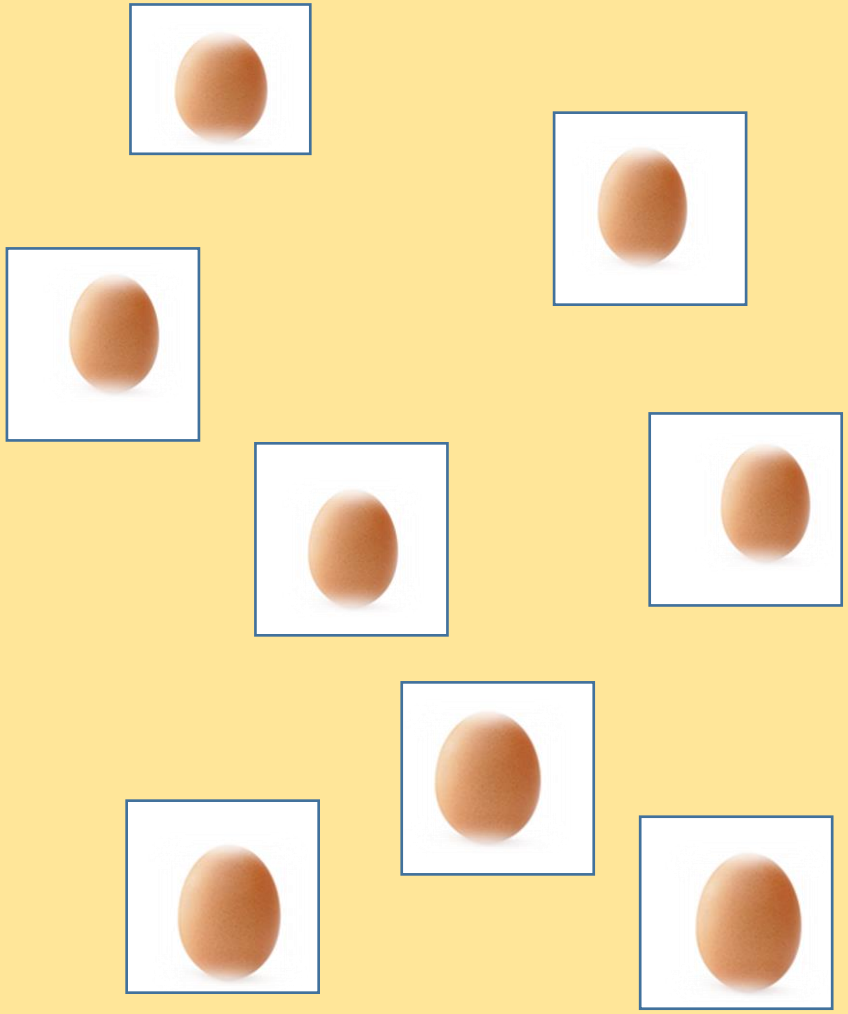

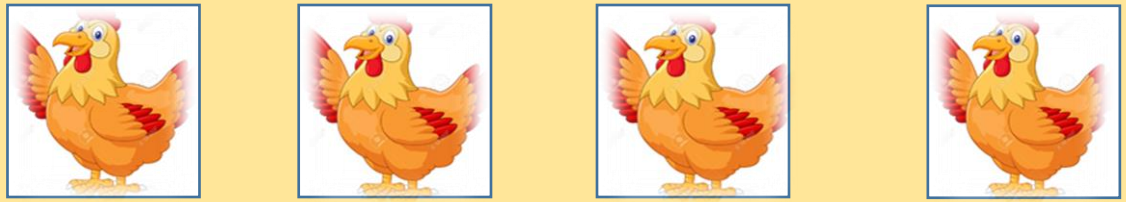

4 VIŠTOS PER DIENĄ PADEDA PO 2 KIAUŠINIUS

KIEK KIAUŠINIŲ PADĖJO VIŠTOS?

# SURAŠYK SKAIČIUS

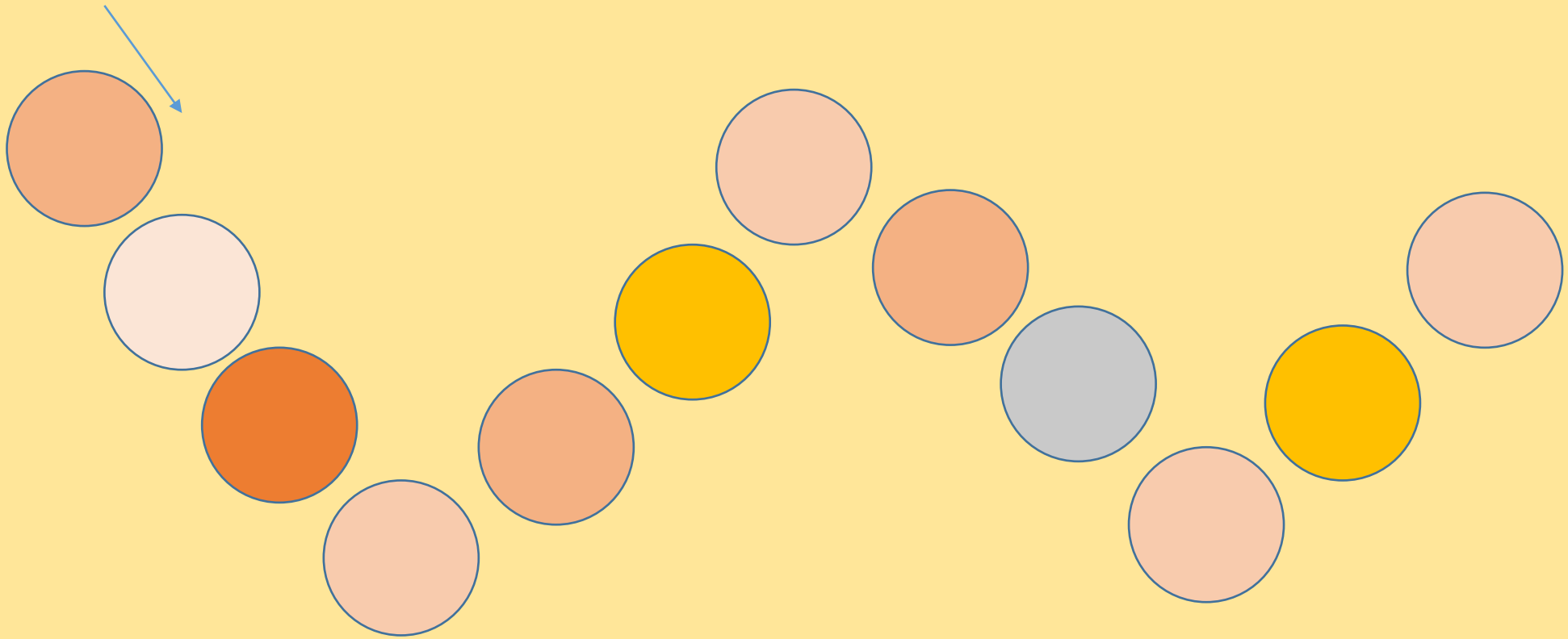

# NUO DIDŽIAUSIO IKI MAŽIAUSIO
# 1-4-6-9-3-8-2-5-10-7-12-11

TEISINGAI SUDĖLIOK ŽENKLUS

> ŽENKLAS REIŠKIA DAUGIAU

< ŽENKLAS REIŠKIA MAŽIAU

4 8 9 2 5 3

3 1 8 5 9 7

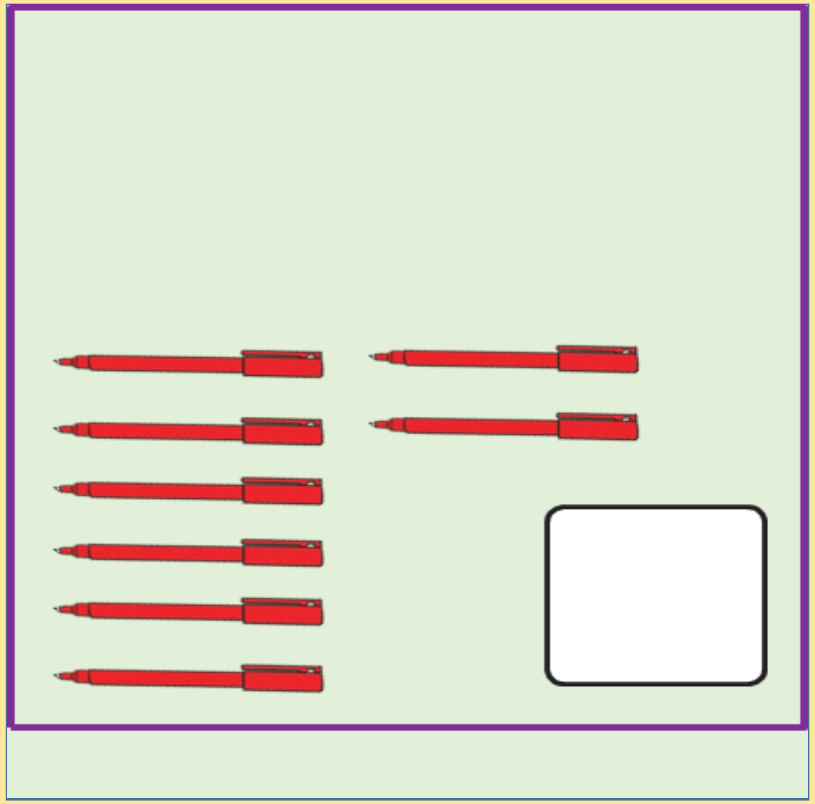

KIEK RAŠIKLIŲ?
SUSKAIČIUOK.

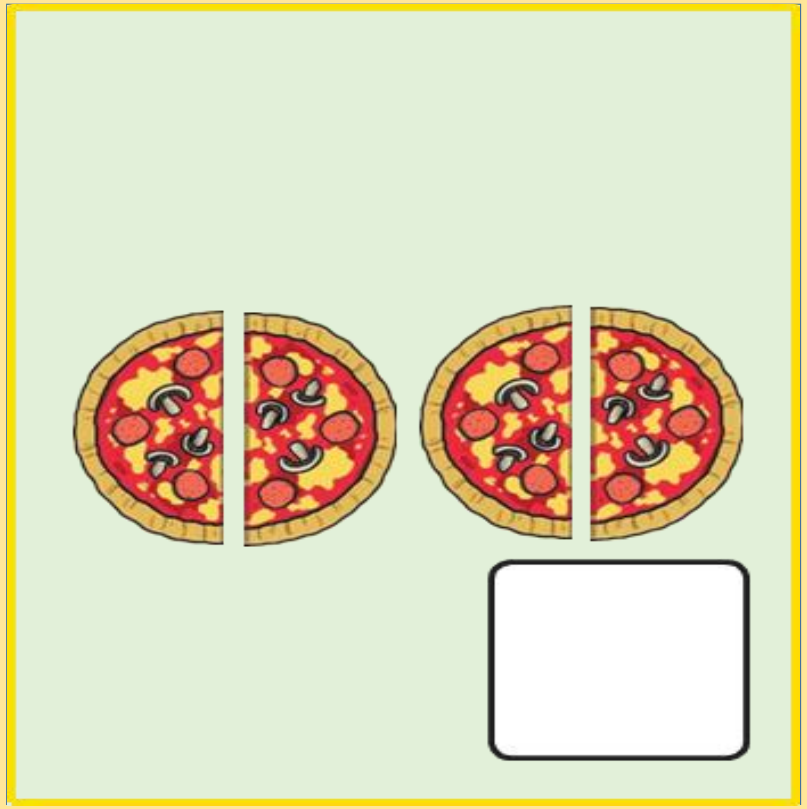

KIEK PICOS PUSELIŲ?
SUSKAIČIUOK.

# SUSKAIČIUOK, KIEK MŪSŲ?

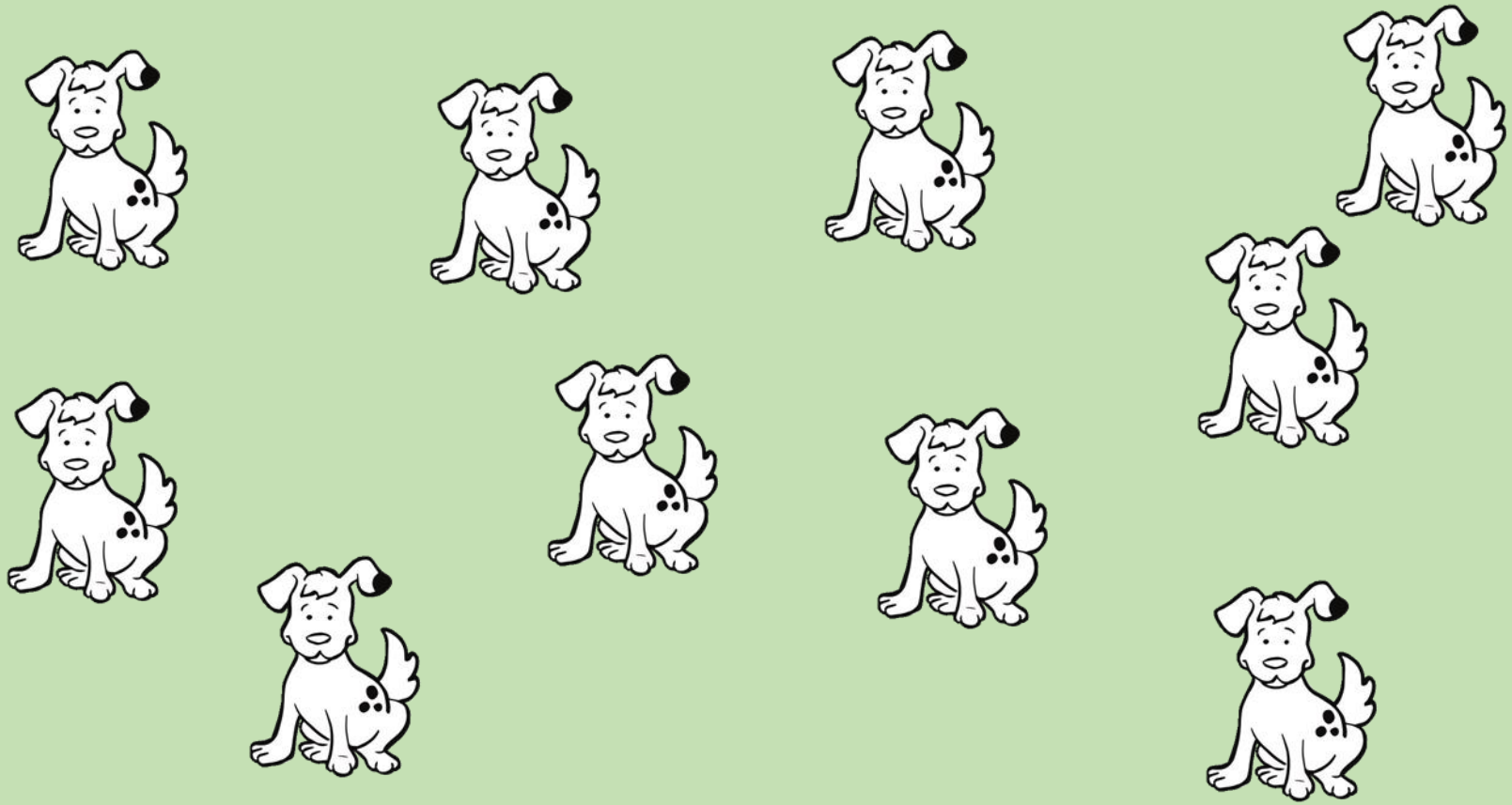

(Kiekvienam šuniukui sugalvok po vardą)

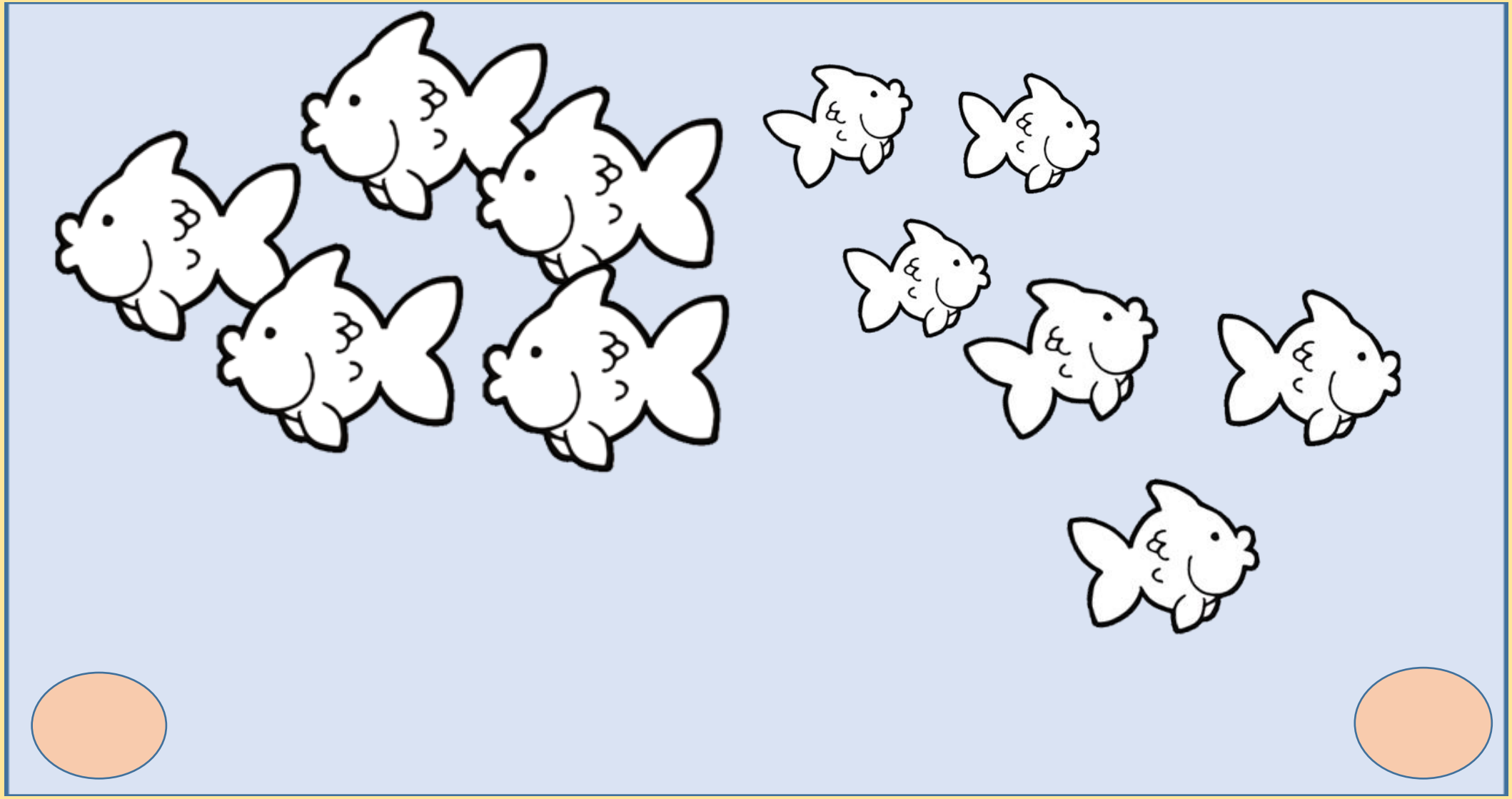

SUSKAIČIUOK, KIEK ŽUVELIŲ PLAUKIA Į KAIRĘ, O KIEK Į DEŠINĘ?
(Visas žuveles nuspalvink skirtingomis spalvomis)

# KIEK DRAMBLIUKŲ BĖGA Į KAIRĘ, O KIEK Į DEŠINĘ?

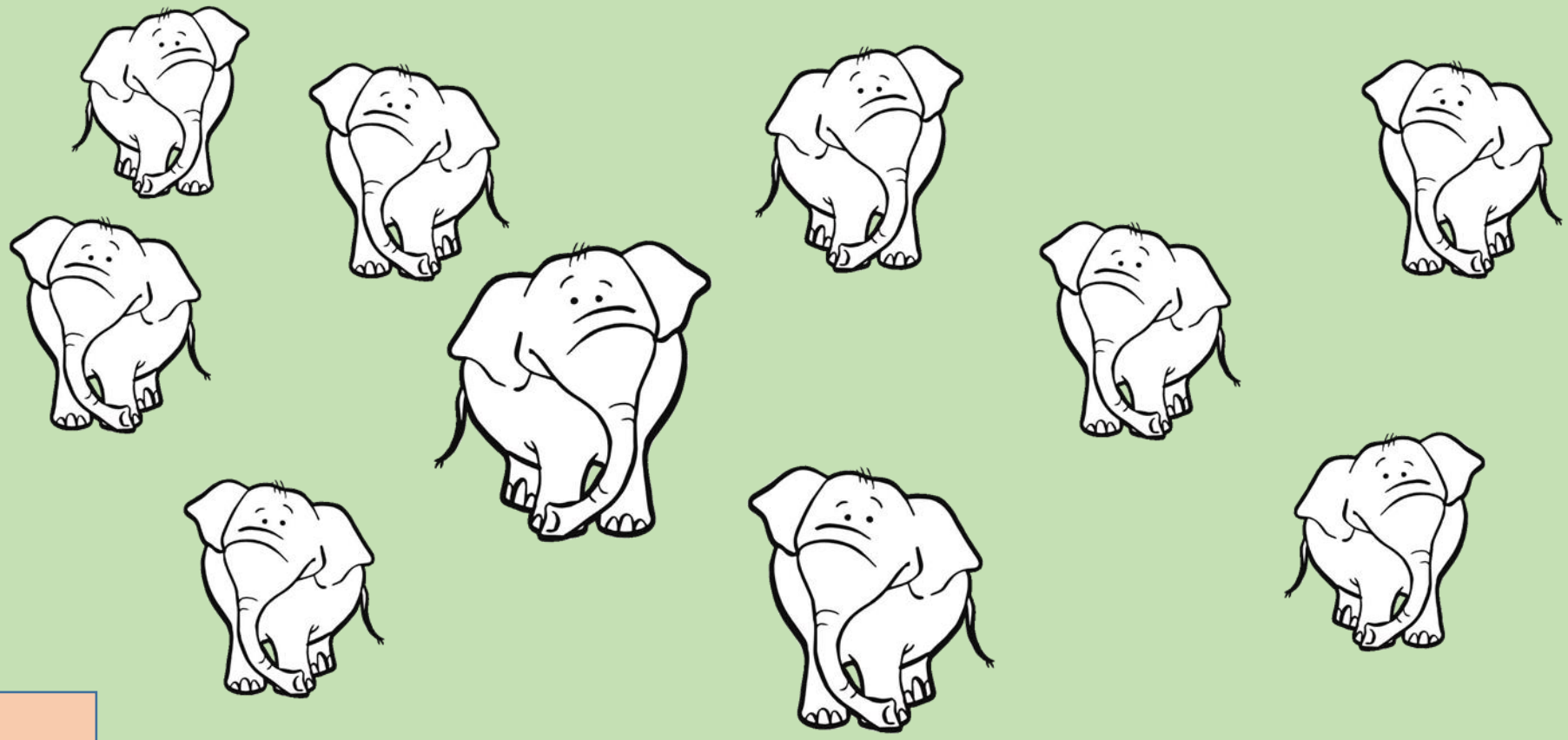

PERSIPIEŠK FIGŪRAS, NUSIRAŠYK GEOMETRINIŲ FIGŪRŲ PAVADINIMUS, NUVESK LINIJAS PRIE TINKAMŲ FIGŪRŲ.

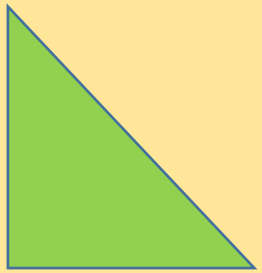

ROMBAS

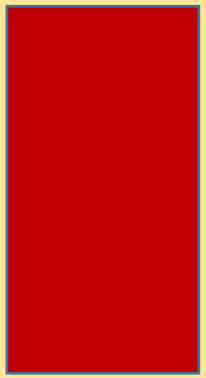

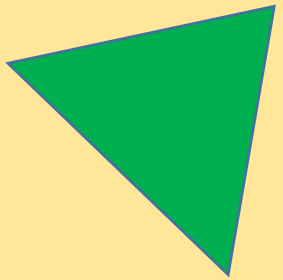

STAČIAKAMPIS

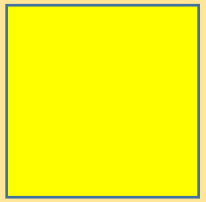

KVADRATAS

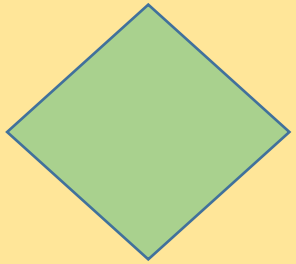

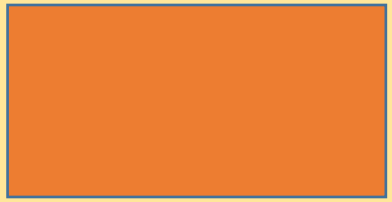

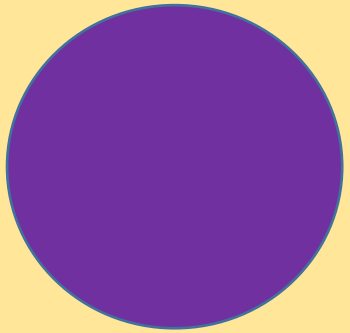

APSKRITIMAS

TRIKAMPIS

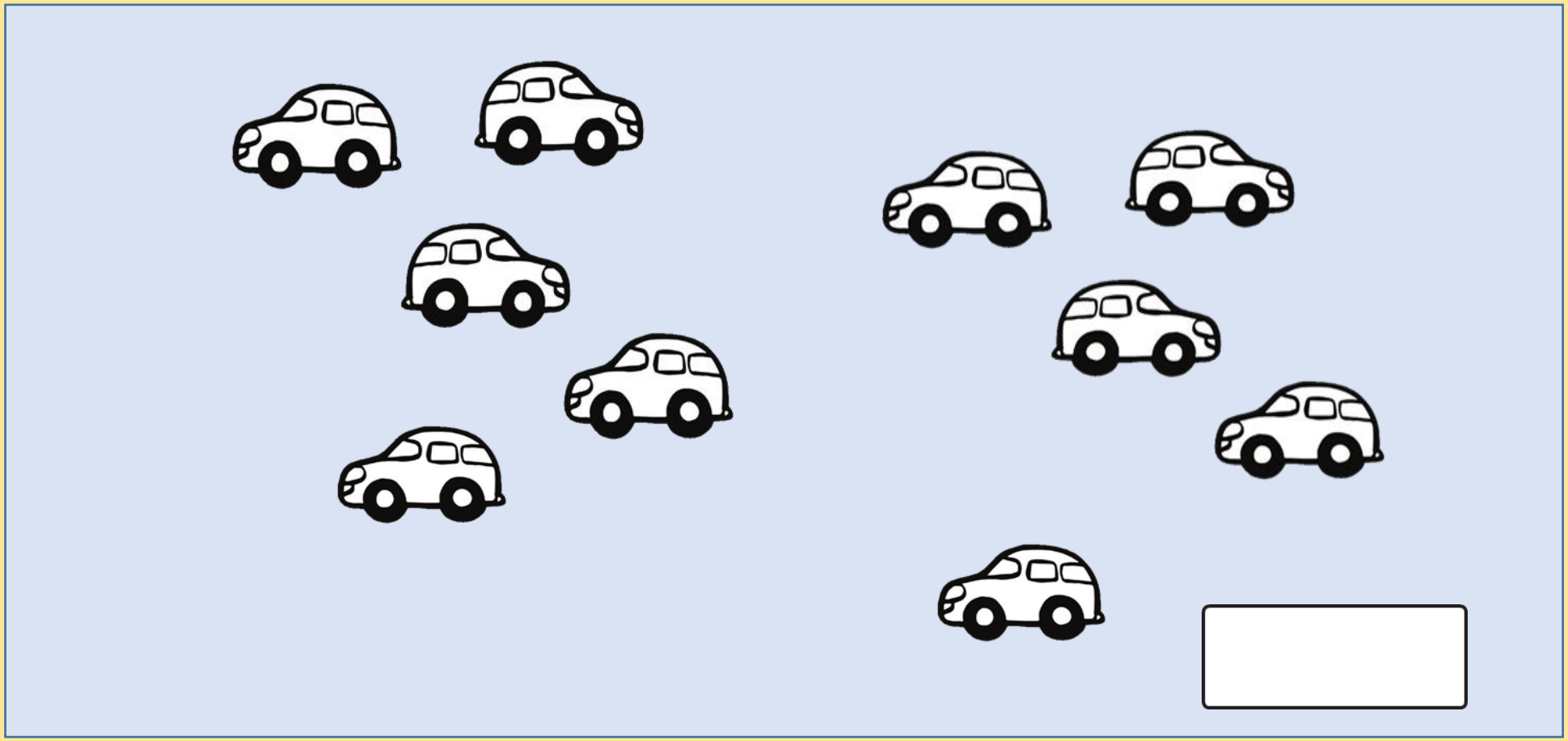

TRYS AUTOMOBILIUKAI IŠVAŽIUOJA? KIEK LIEKA ?

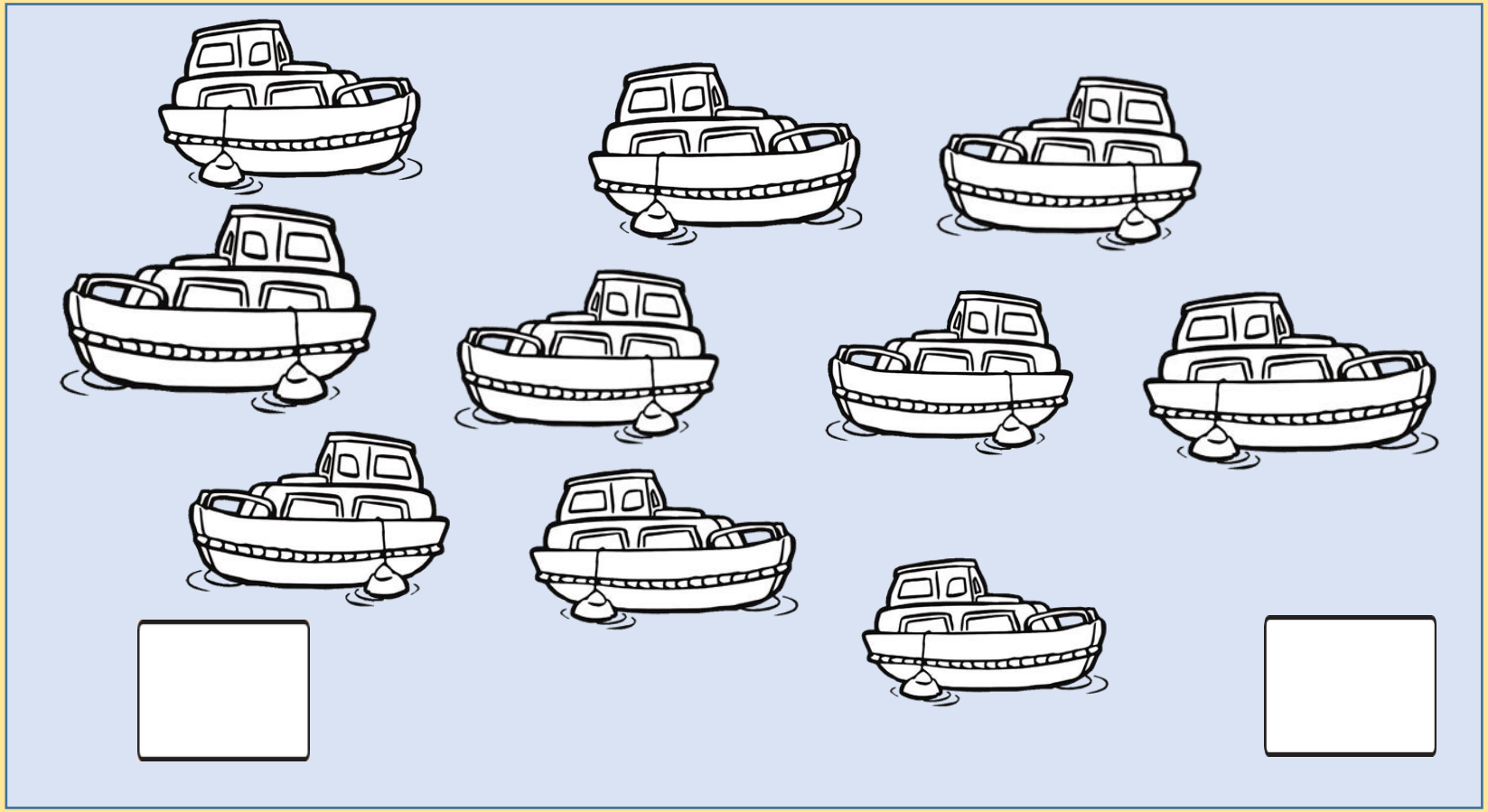

KIEK LAIVELIŲ PLAUKIA  Į KAIRĘ, O KIEK Į DEŠINĘ?

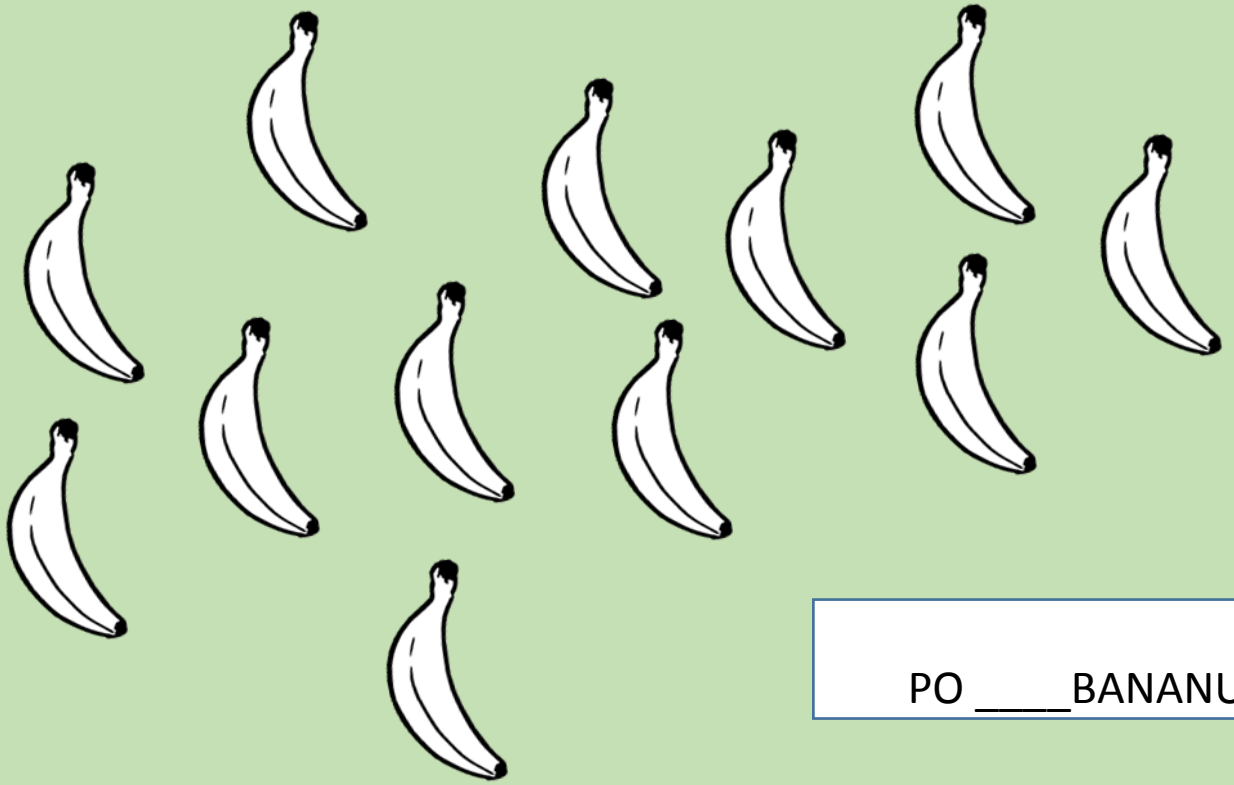

DVIEMS VAIKAMS MAMA NUPIRKO BANANŲ, PO KIEK REIKIA PASIDALINTI, KAD BŪTŲ PO LYGIAI?

PO ____BANANUS

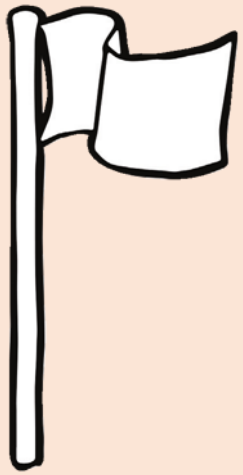

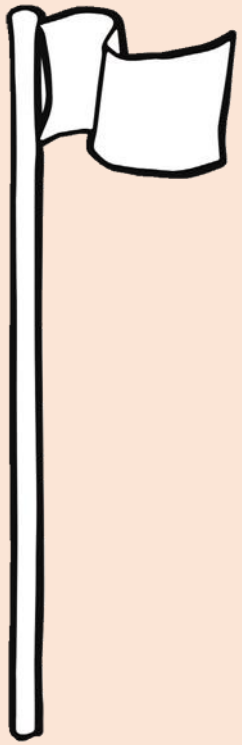

ILGESNĘ VĖLEVĖLĘ PAŽYMĖK ARBA NUSPALVINK.

SĖKMINGO DARBO IR IKI GREITO SUSITIKIMO.