GEOMETRINĖS FORMOS

Kauno lopšelis- darželis „Liepaitė“
Parengė: Rasa Barvainienė
Aistė Guobė

Tikslas: Supažindinti su formų įvairove, pastebėti formų panašumus ir skirtumus.

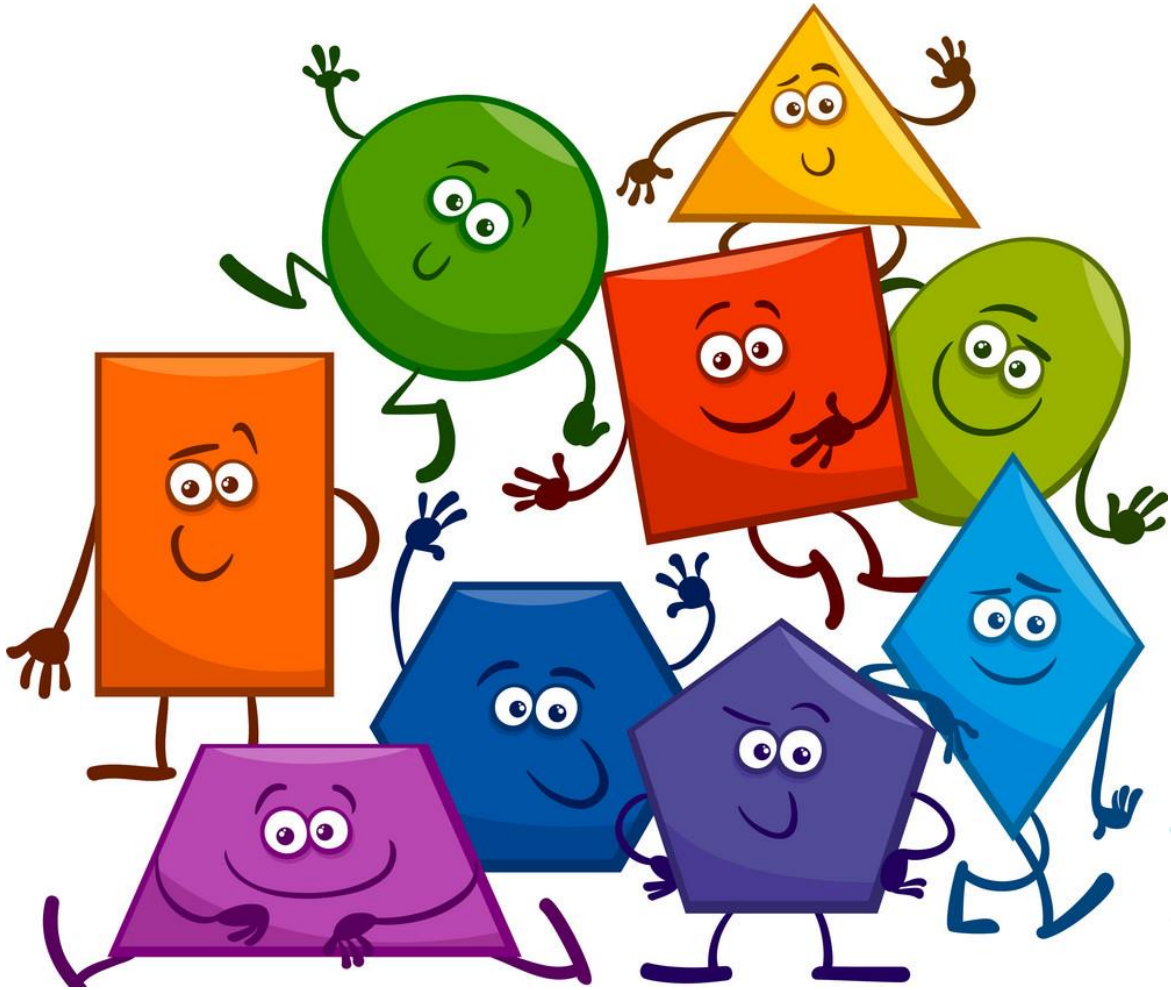

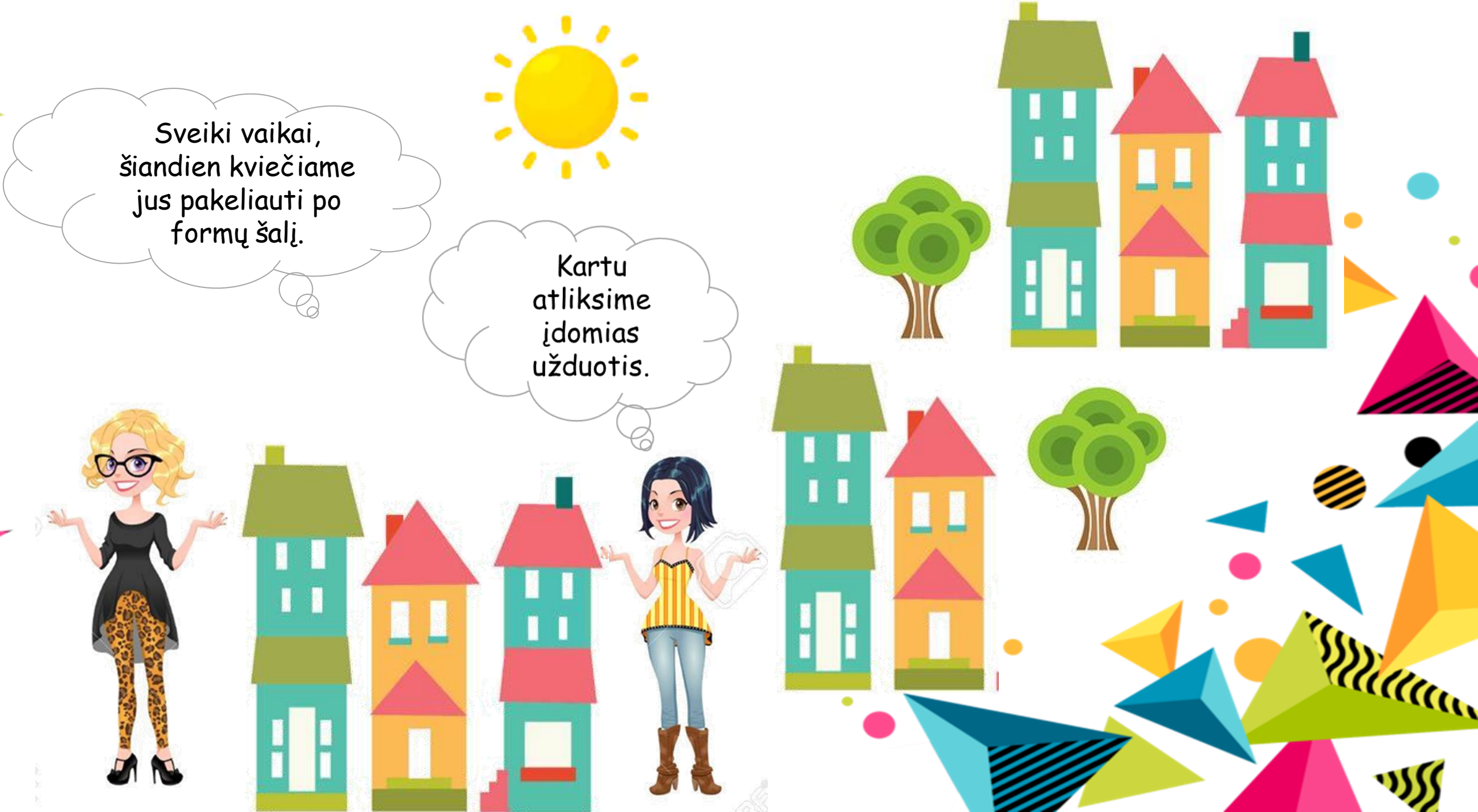
Sveiki vaikai, šiandien kviečiame jus pakeliauti po formų šalį.
Kartu atliksime įdomias užduotis.

TRIKAMPIS

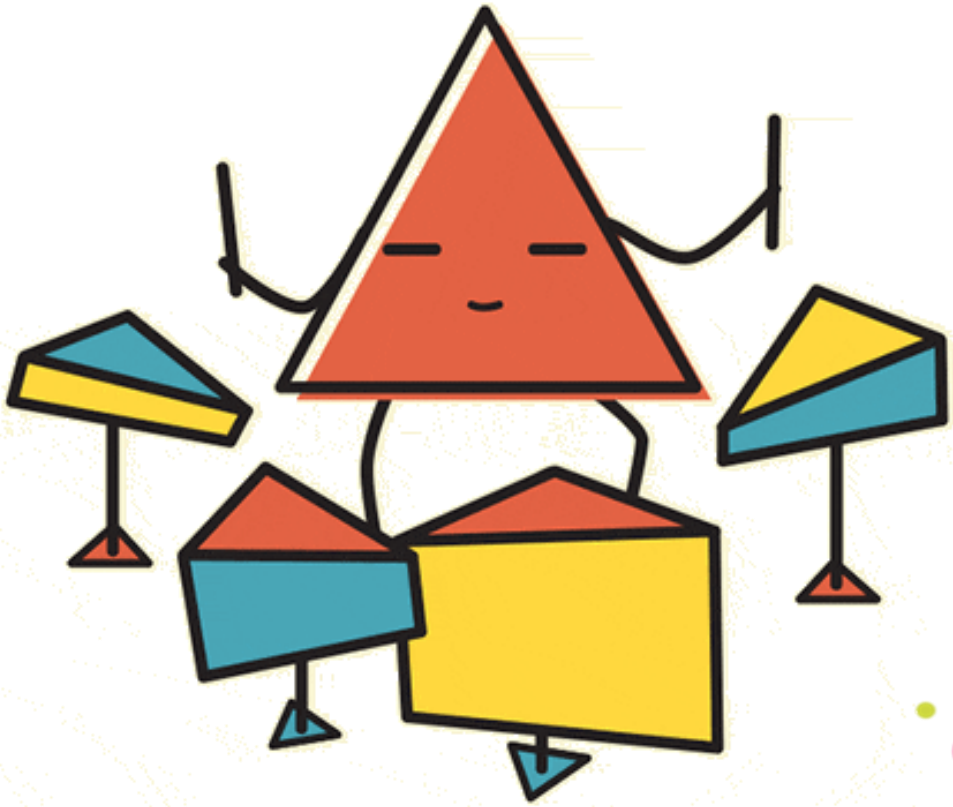

TRIKAMPIS

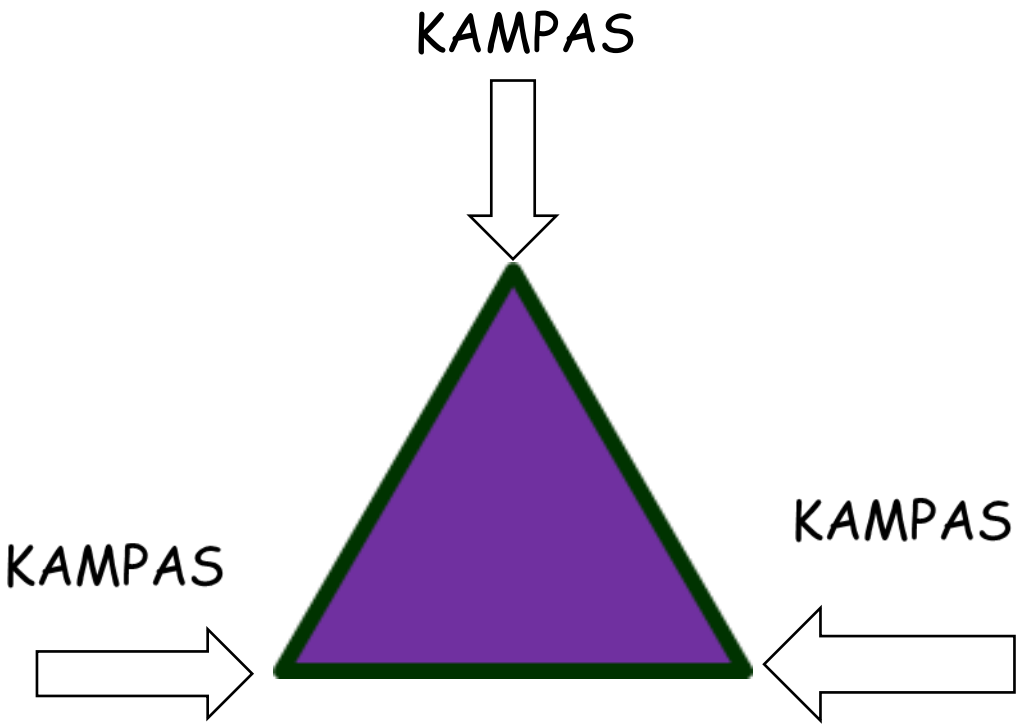

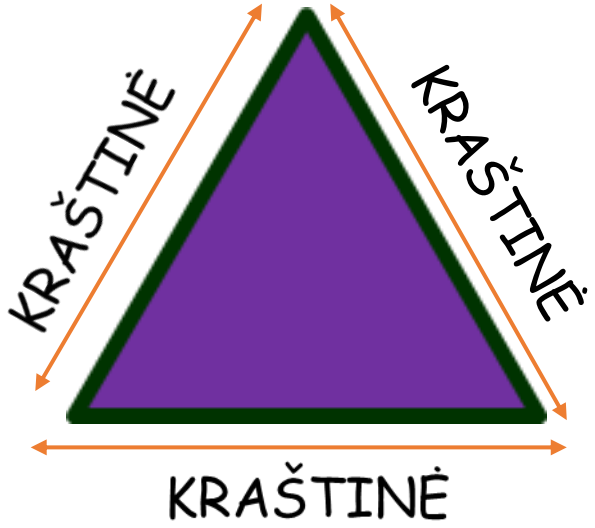

TRIKAMPIS – PAPRASČIAUSIAS DAUGIAKAMPIS, TURINTIS TRIS KAMPUS IR TRIS KRAŠTINES.

Žiūrėk, koks aš, koks jis,
Visus mus apžiūrėk.
Mes visko turime po tris.
Tu imk ir patikėk.
Čia trys kraštinės ir kampai, ir trejetas viršūnių
Ir netgi trigubi darbai nebaisūs mums galiūnams!
Visi mes esame draugai, ištikimi be galo.
Mes trikampių šeima ir tai žinot visi privalo.

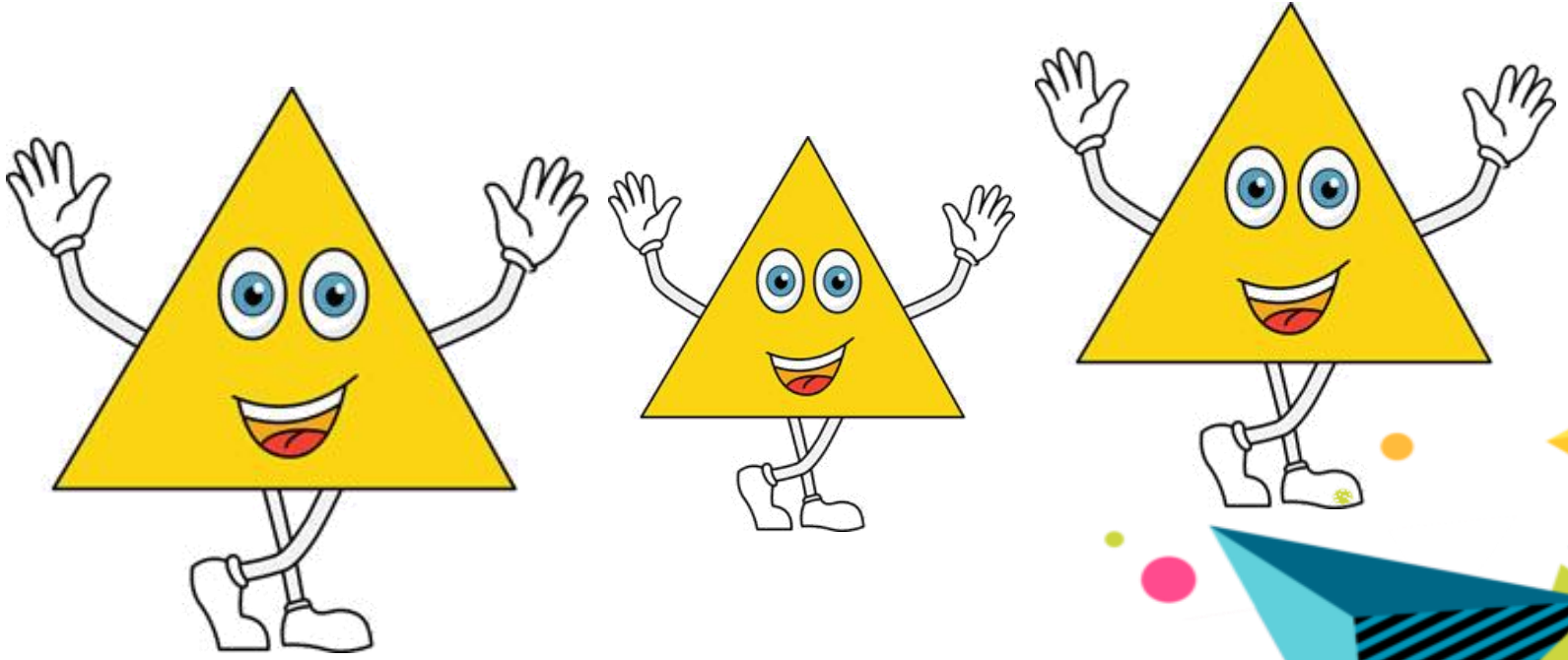

TRIKAMPIŲ GALI BŪTI ĮVAIRIŲ, TAČIAU JIE VISI TURI PO TRIS KAMPUS IR PO TRIS KRAŠTINES.

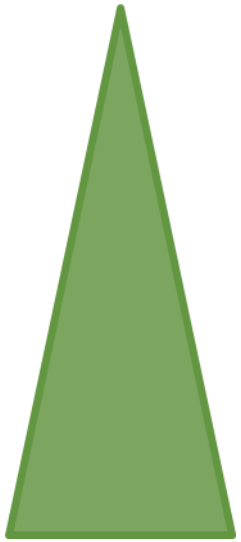

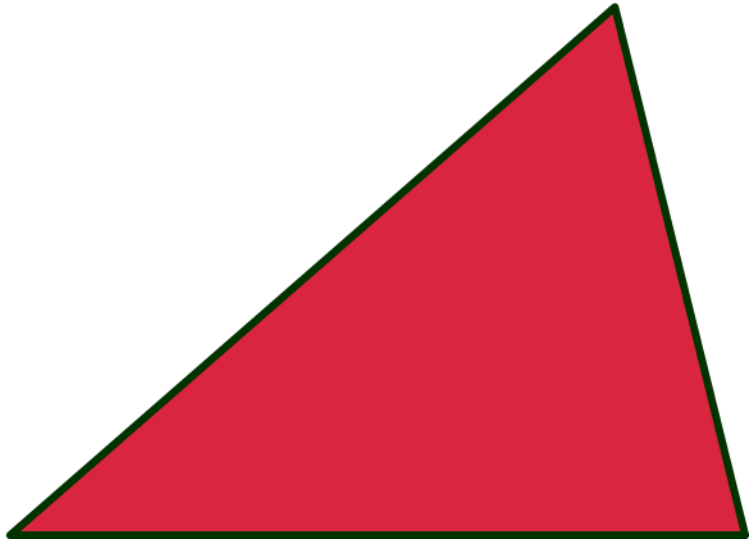

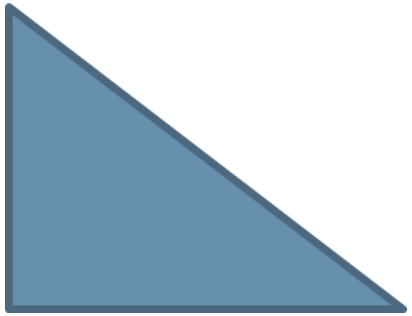

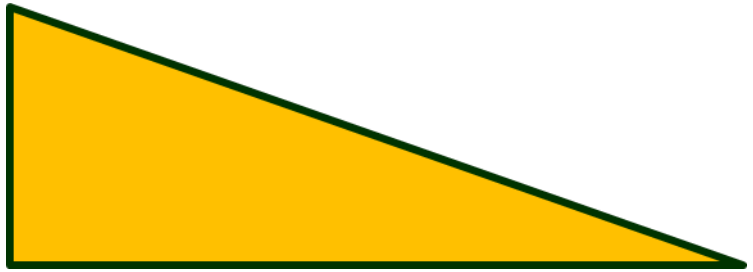

IŠ KOKIŲ GEOMETRINIŲ FIGŪRŲ SUDARYTA ŽUVIS?
APIBRAUKIT TINKAMĄ ATSAKYMĄ.

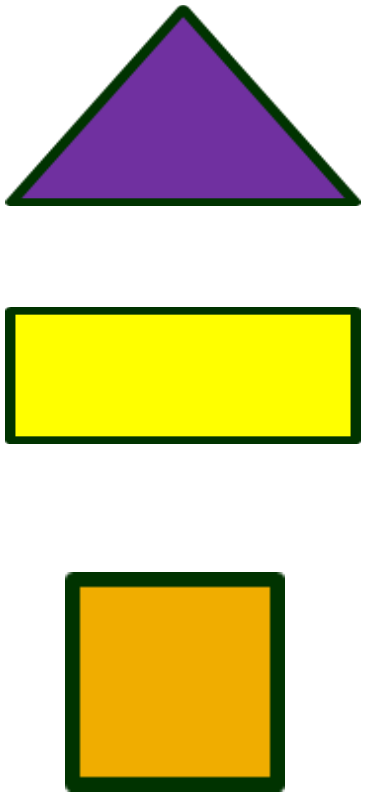

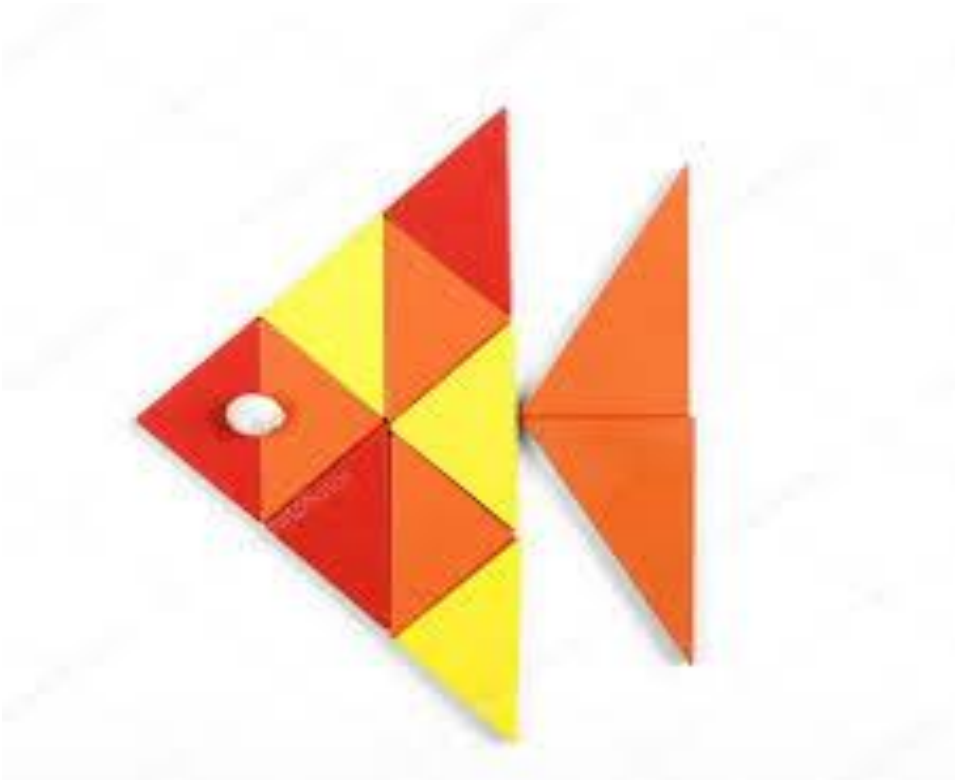

KVADRATAS

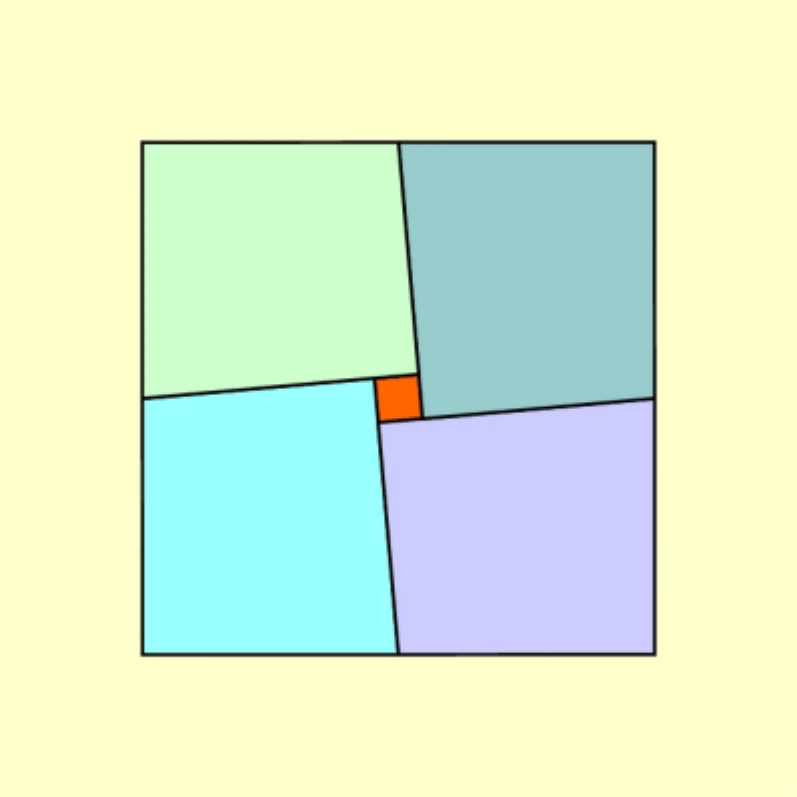

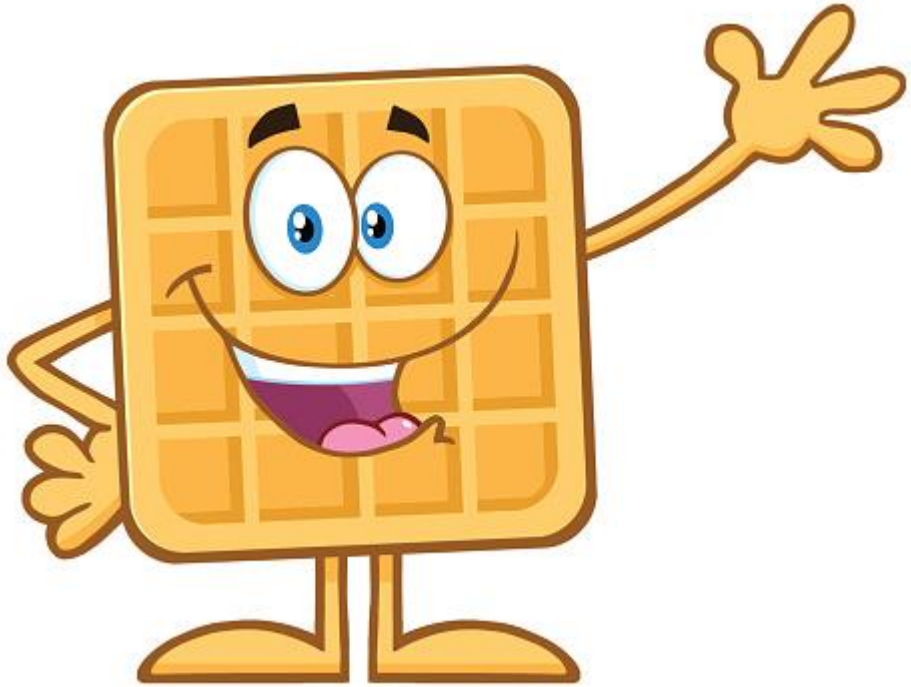

Pristatysiu jį trumpai:
Statūs jo visi kampai
Ir vienodos tartum dvynės
Visos keturios kraštinės.
Visi mąsto, galvas suka:
Kas jis toks galėtų būti?

KVADRATAS

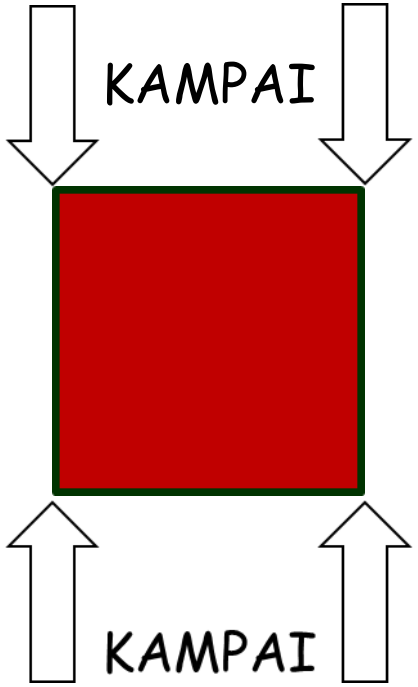

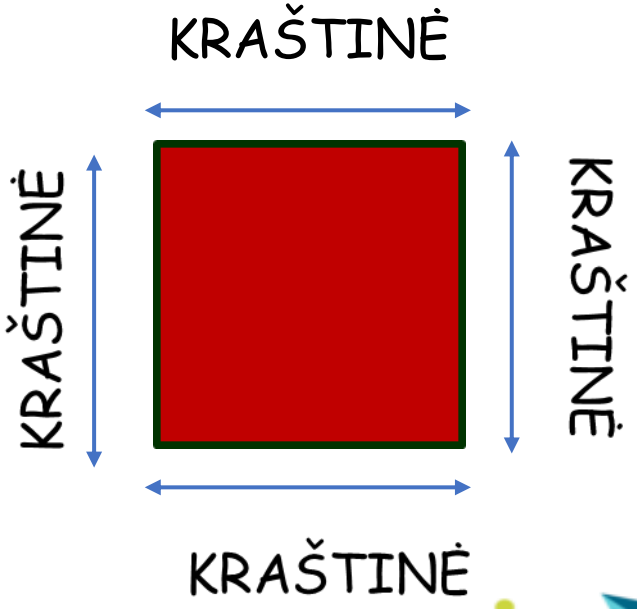

KVADRATAS TURI KETURIS KAMPUS IR KETURIAS VIENODAS KRAŠTINES.

APIBRAUK KVADRATUS.

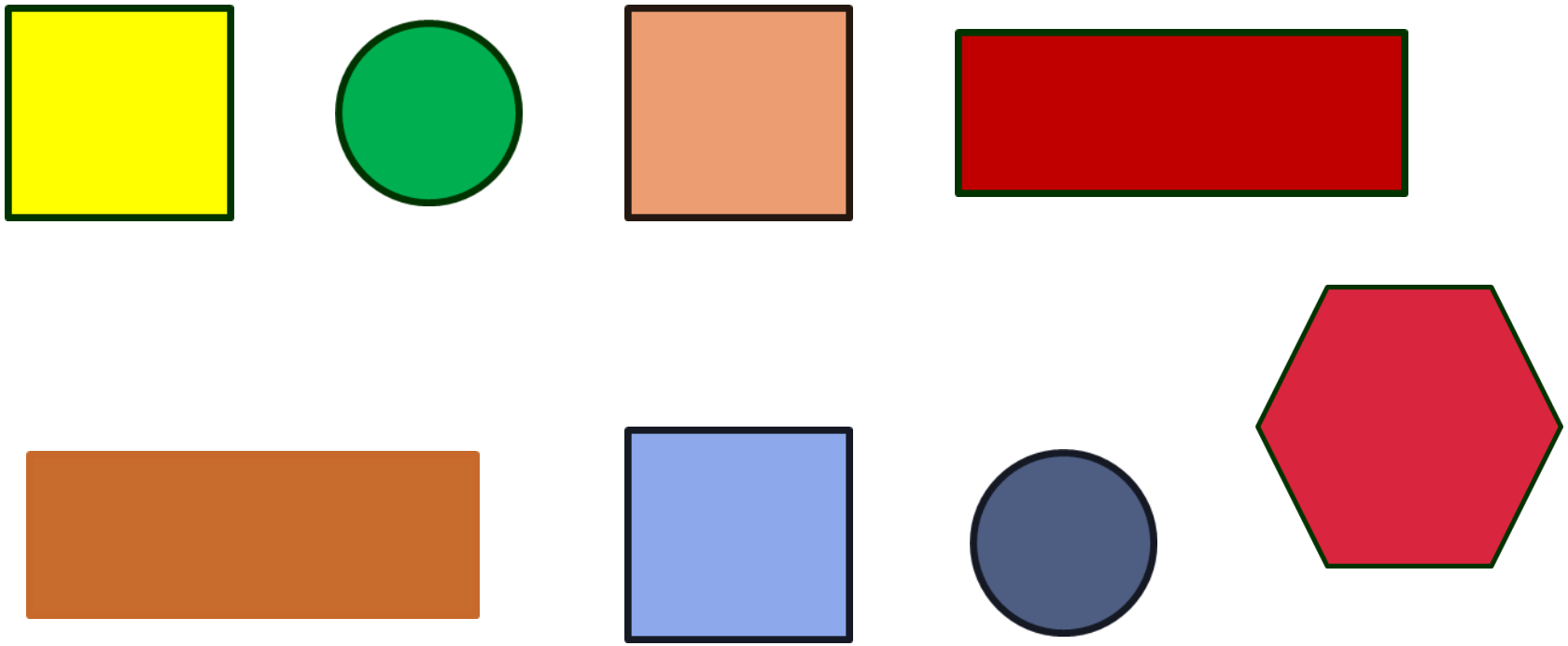

Į TUŠČIUS LANGELIUS NUPIEŠK ATITINKAMAS GEOMETRINES FIGŪRAS.

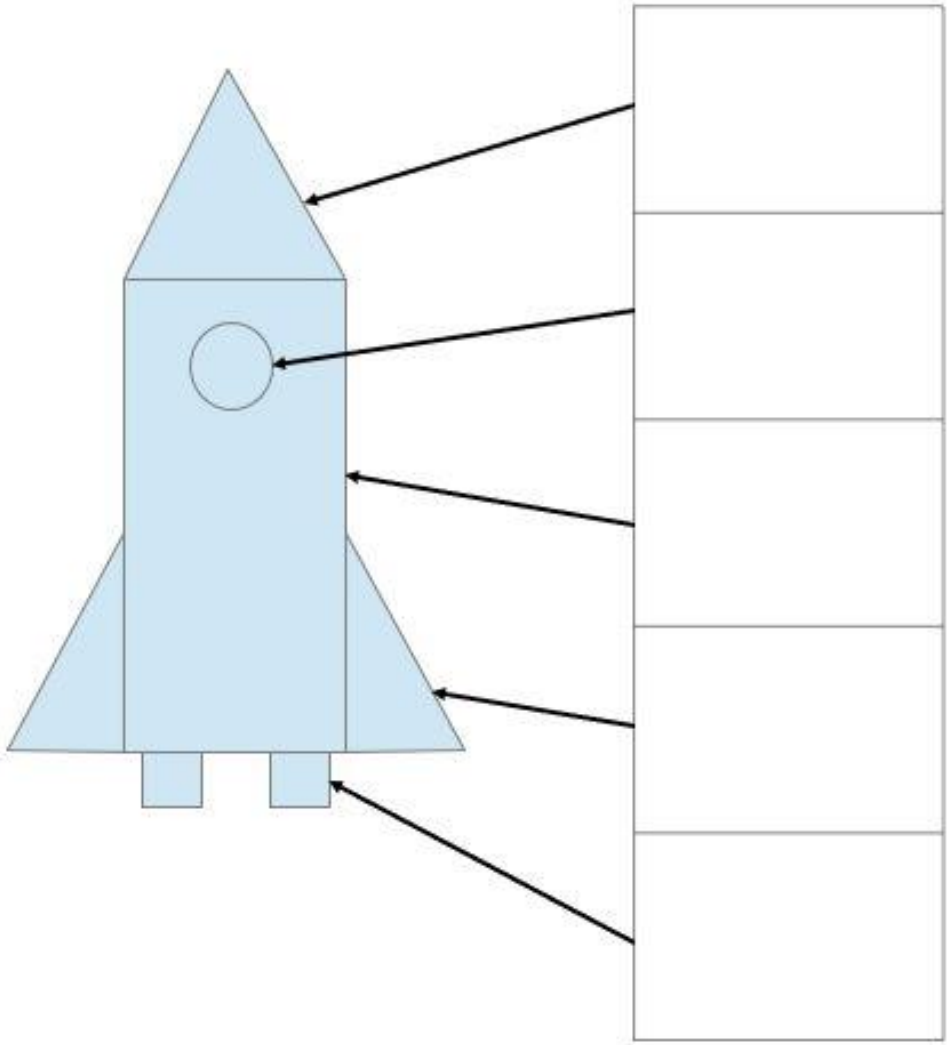

STAČIAKAMPIS

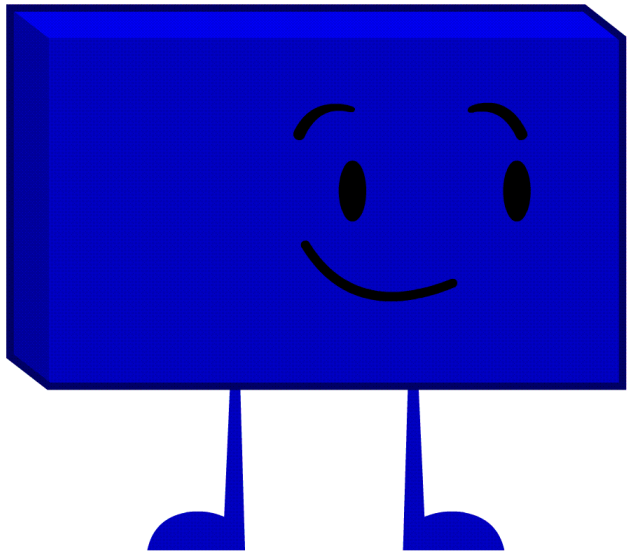

STAČIAKAMPIS

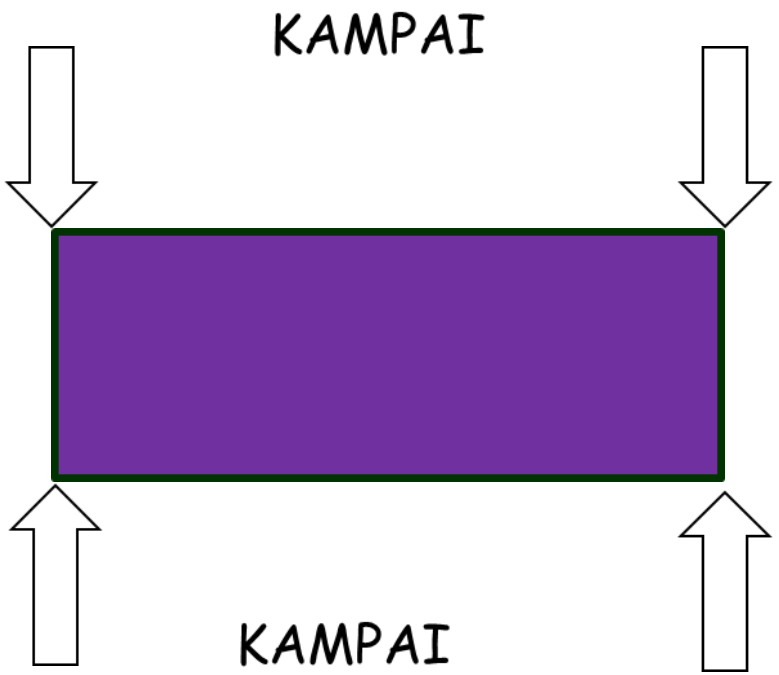

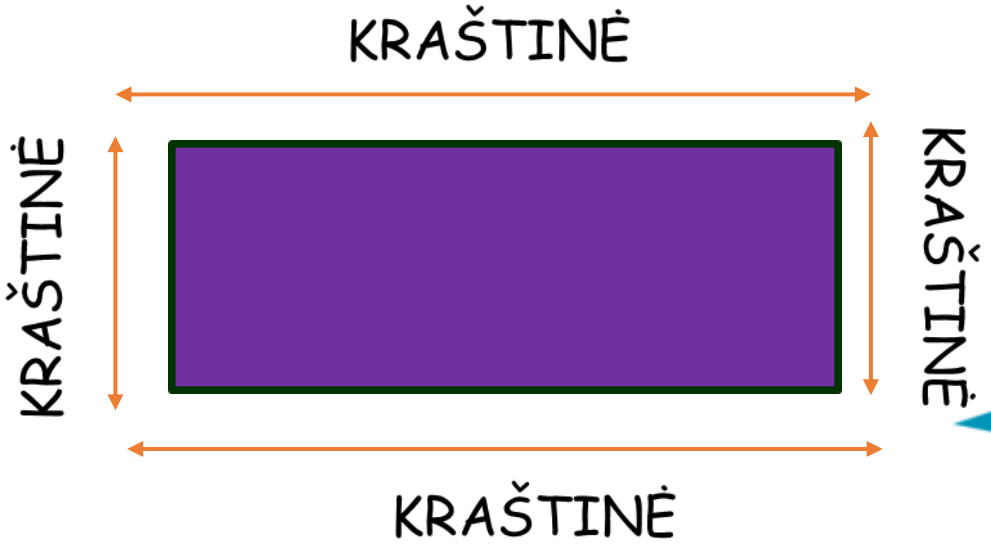

STAČIAKAMPIS TURI KETURIS KAMPUS IR KETURIAS KRAŠTINES.

KURI FIGŪRA YRA STAČIAKAMPIS?

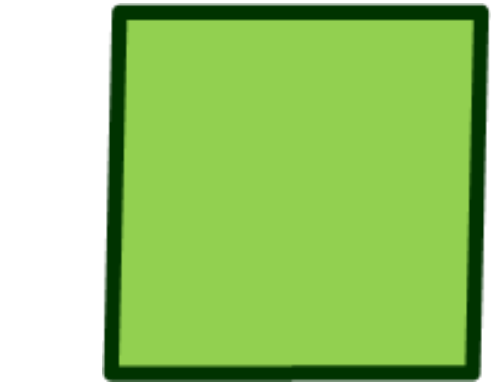

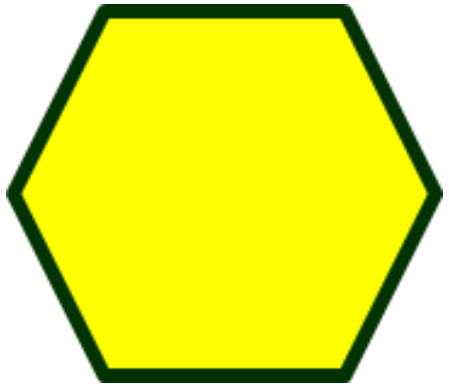

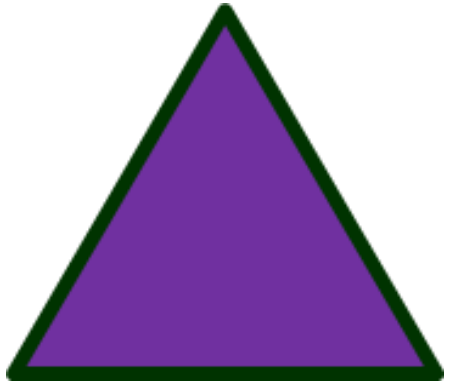

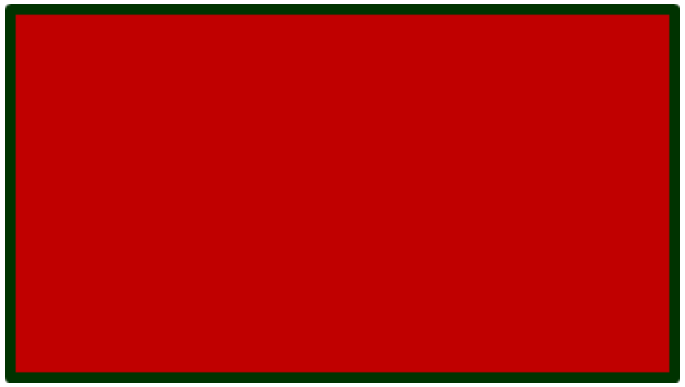

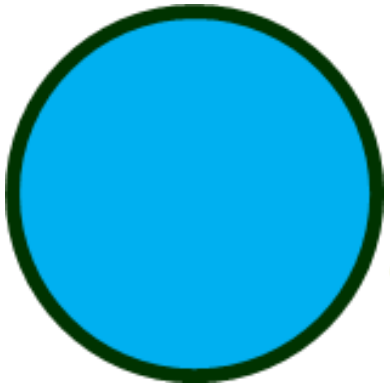

SURASK STAČIAKAMPIUS IR JUOS SUSKAIČIUOK.

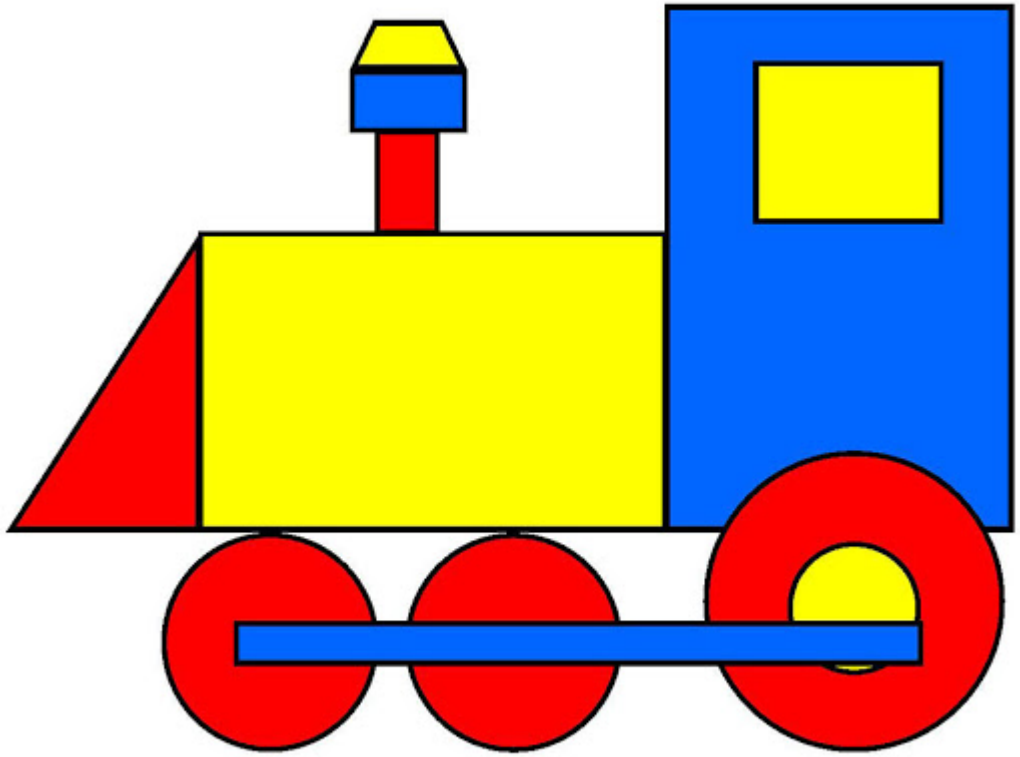

SKRITULYS

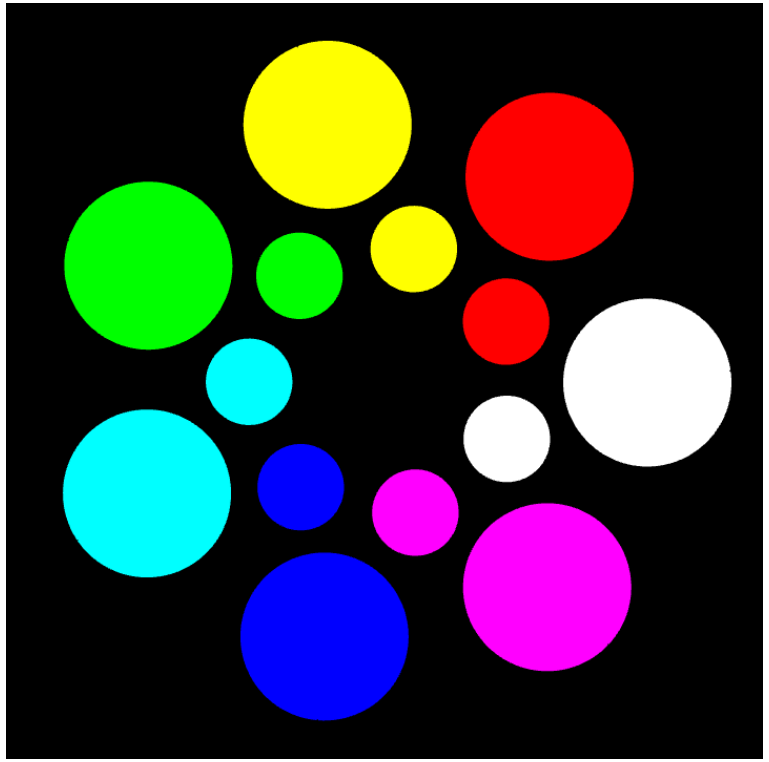

SKRITULYS

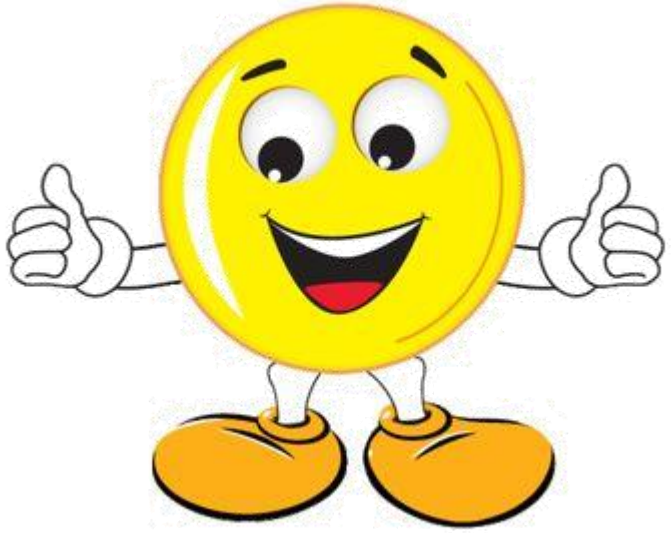

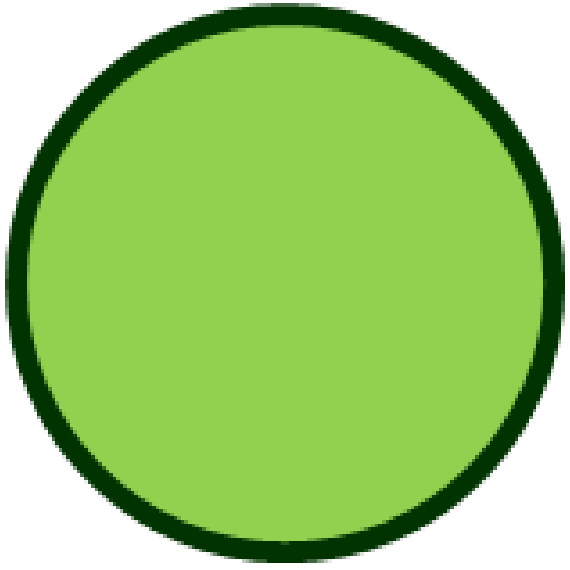

SKRITULYS:
APVALUS
PILNAVIDURIS
PLOKŠČIAS

Kiek matote SKRITULIŲ?

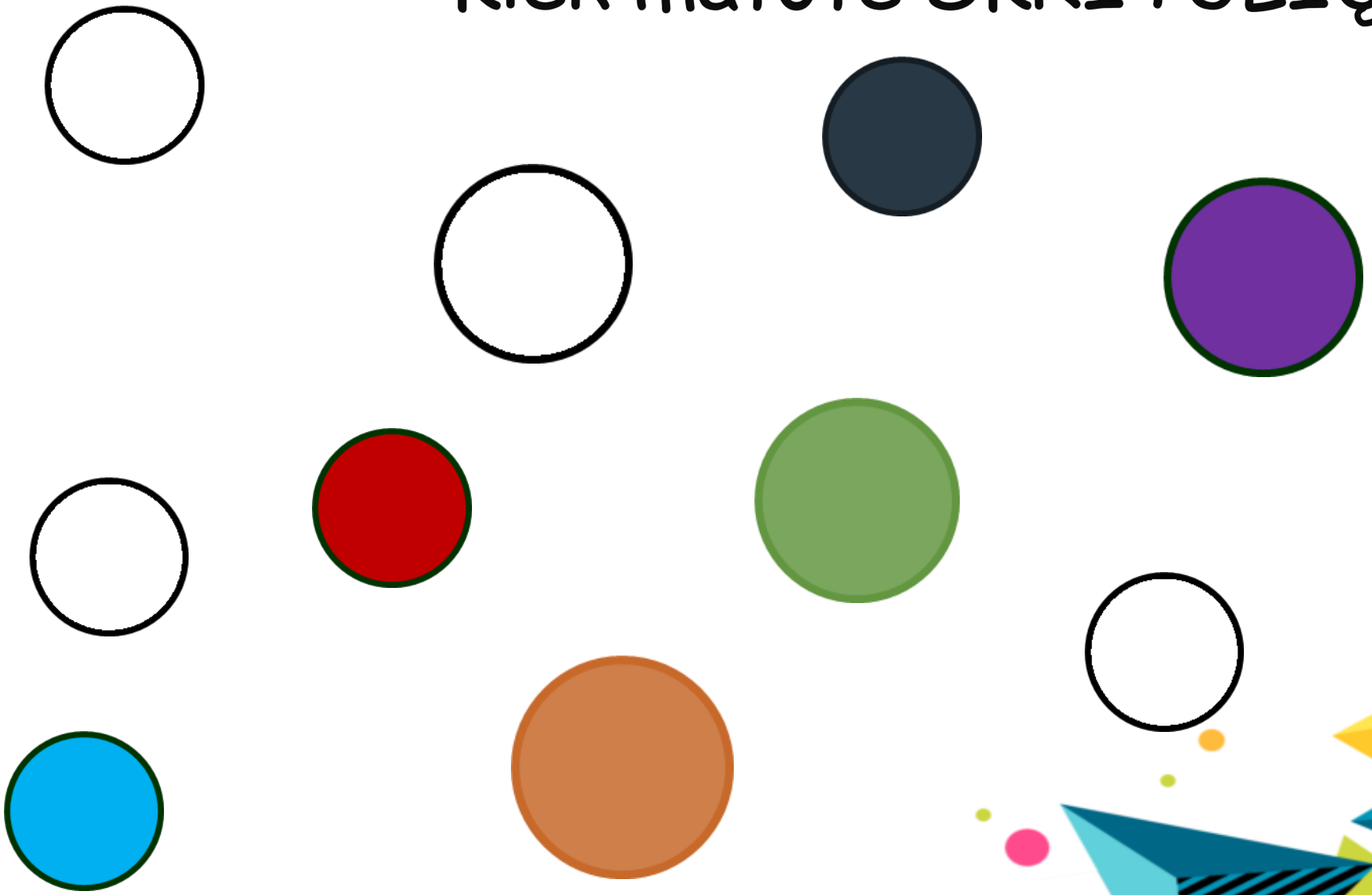

KURI FIGŪRA SKRITULYS?

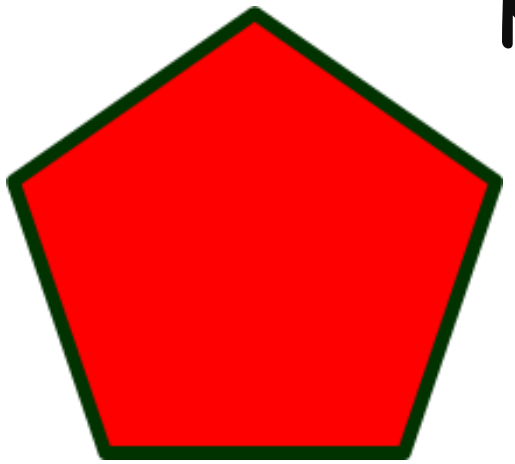

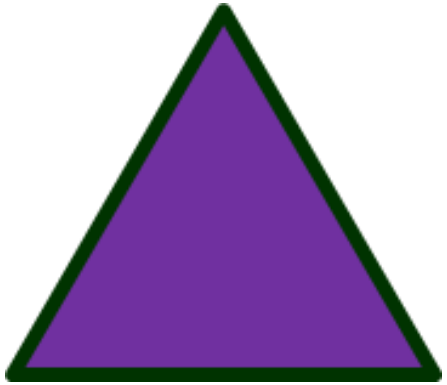

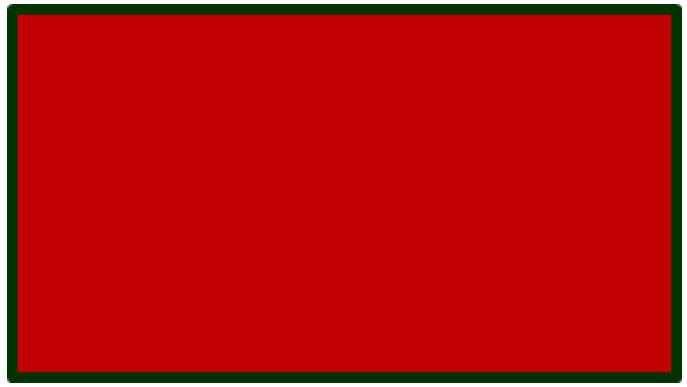

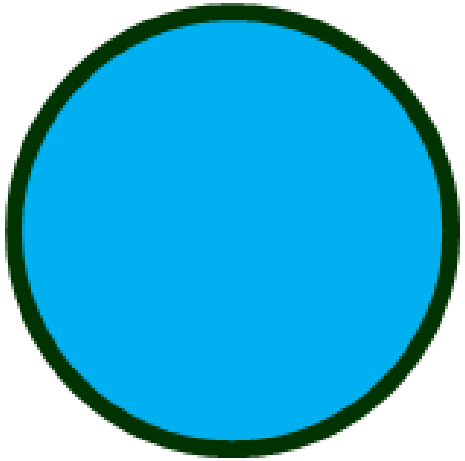

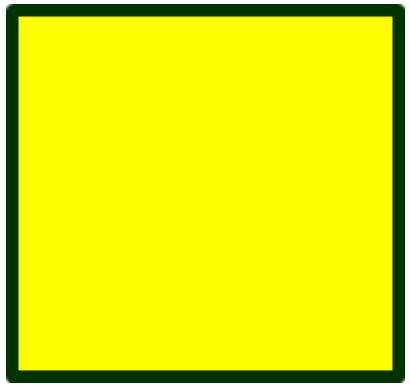

OVALAS

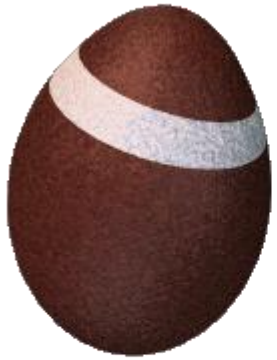

OVALAS

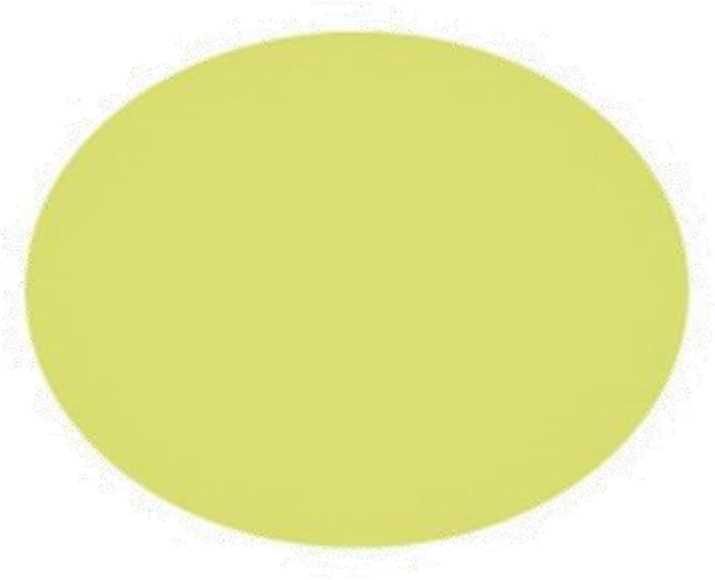

KAIP ATSKIRAS OVALO ATVEJIS, PAŽYMĖTINA KIAUŠINIO FORMA, DAŽNIAUSIAI NAUDOJAMA NORINT APIBRĖŽTI OVALO SĄVOKĄ.

SURASK IR APIBRAUK OVALĄ.

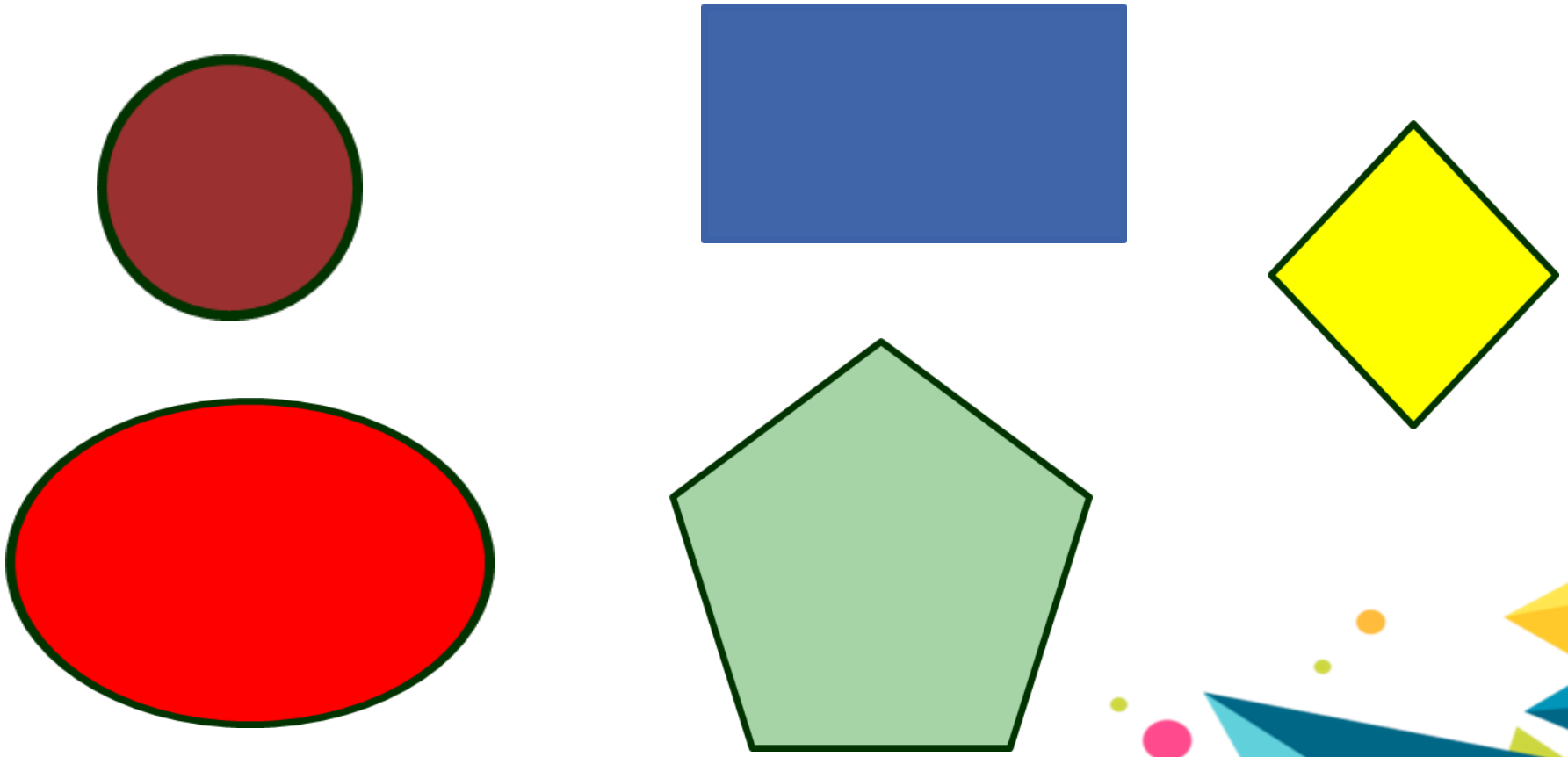

KOKIAS GEOMETRINES FIGŪRAS PRIMENA PIEŠINĖLIAI?

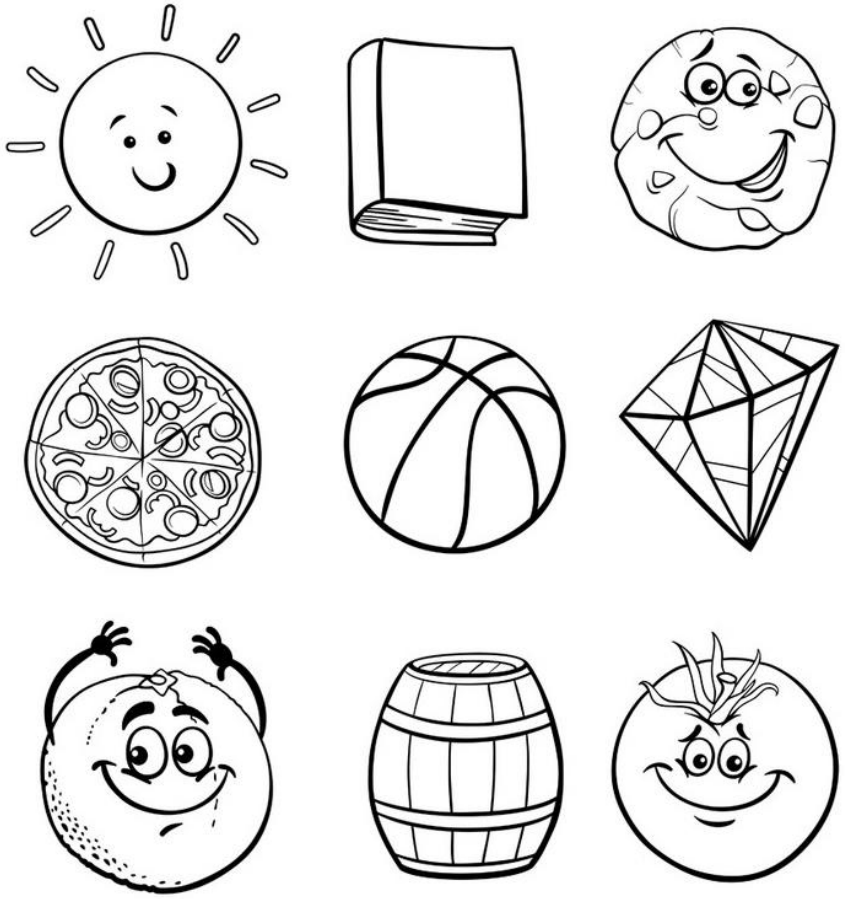

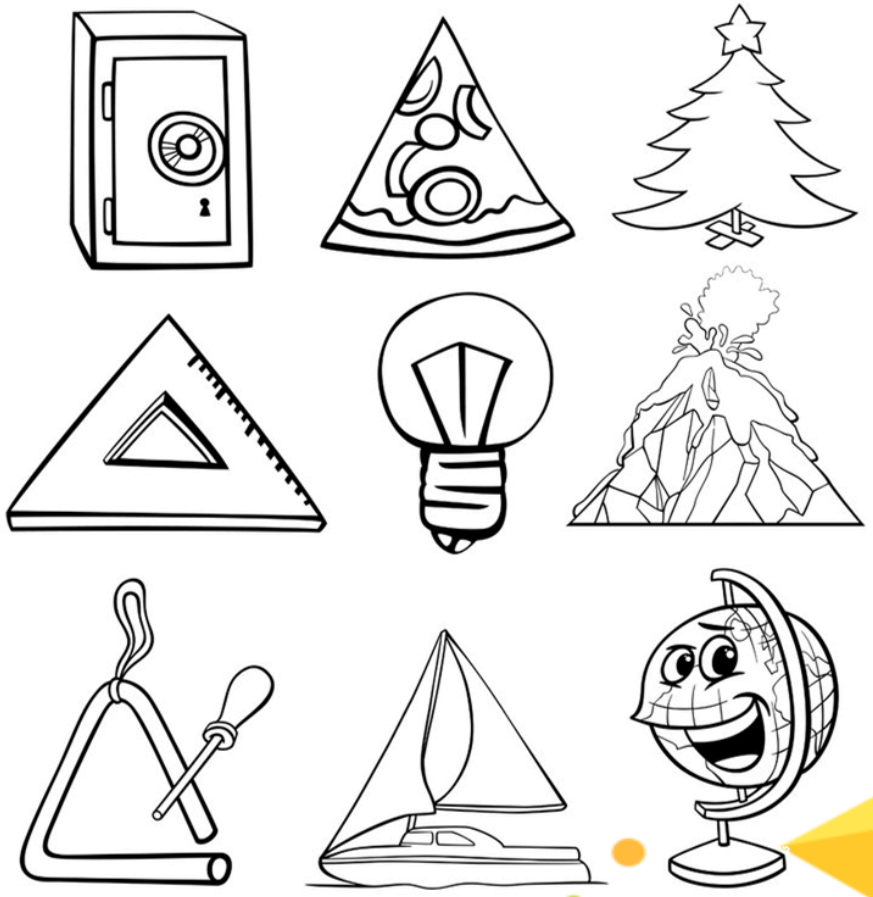

O DABAR PAŽAISKIME KARTU.

https://www.youtube.com/watch?v=K8zPX31zl30

ŠTAI IR MŪSŲ KELIONĖ BAIGIASI.

SUSITIKSIME RYTOJ !

PUIKIAI PADIRBĖJOT, ŠAUNUOLIAI!

LABAI LAUKSIME JŪSŲ DARBELIŲ

rasabarv72@gmail.com
aisguob@gmail.com